Готов ли ты к школе ?

5-7 лет

Тестовые задания для проверки знаний детей

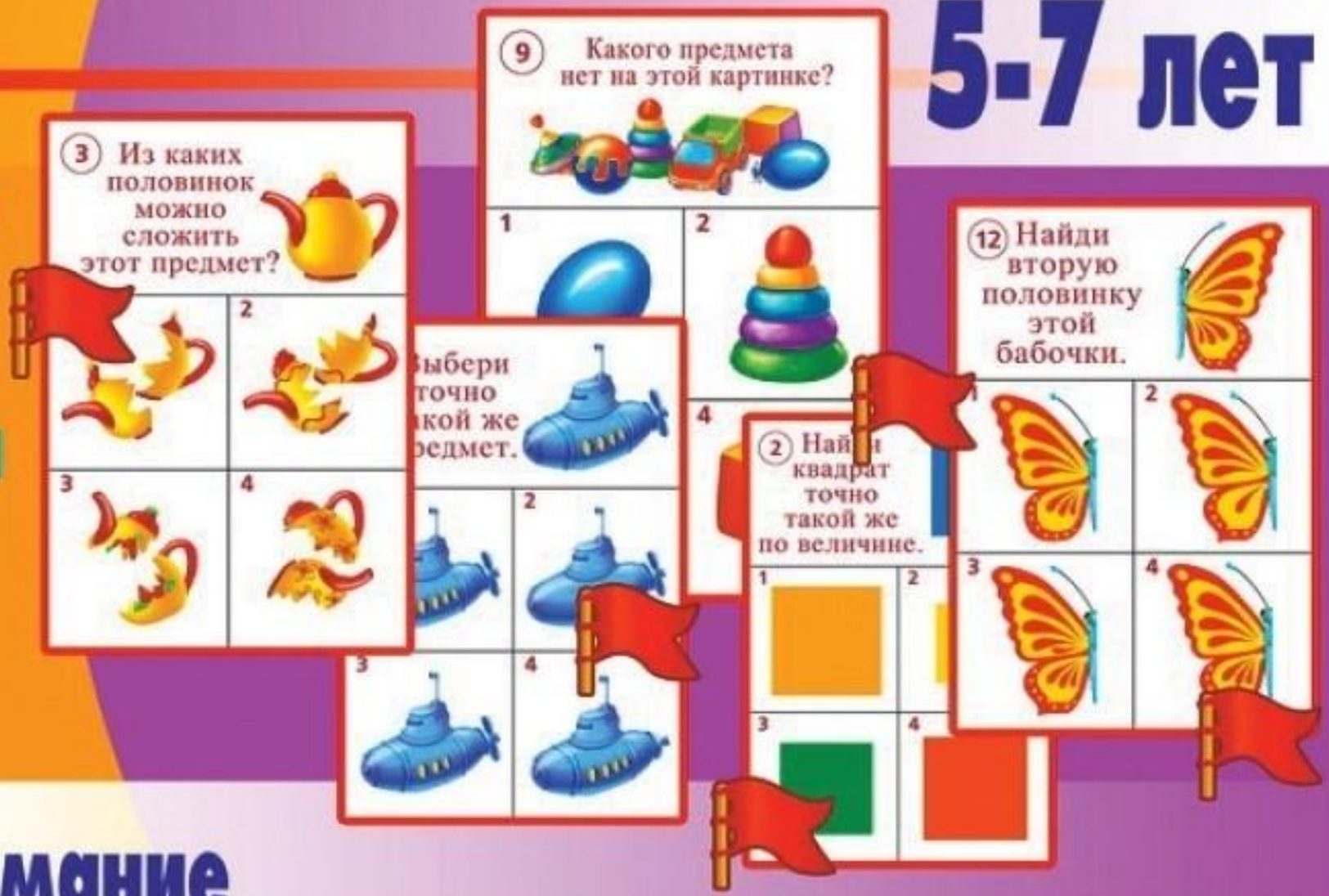

Внимание

ВЕСНА
ДИЗАЙН

1 Какой из этих предметов является самым длинным?

1

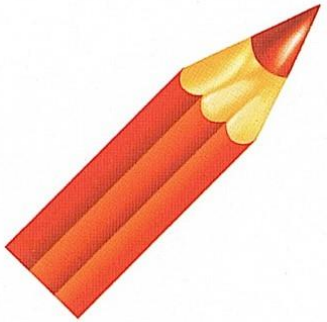

2

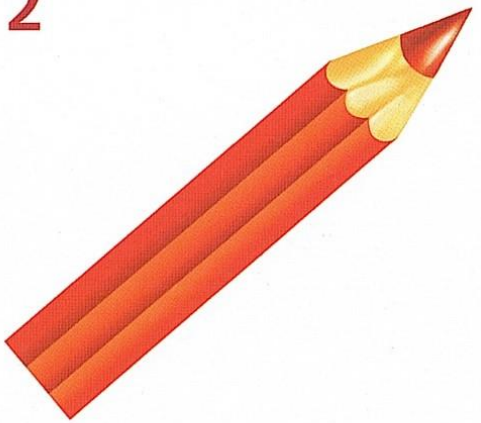

3

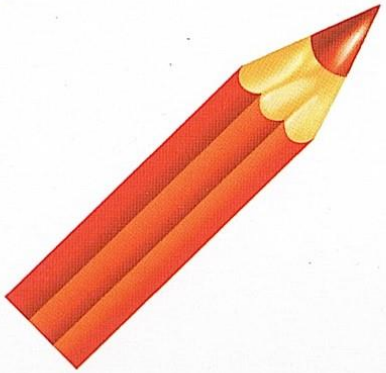

4

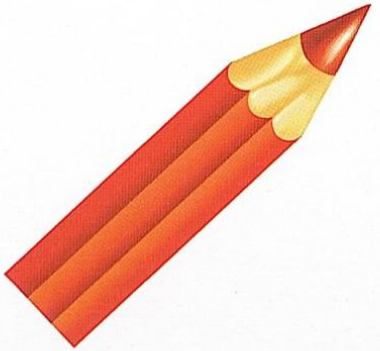

2 Найди квадрат точно такой же по величине.

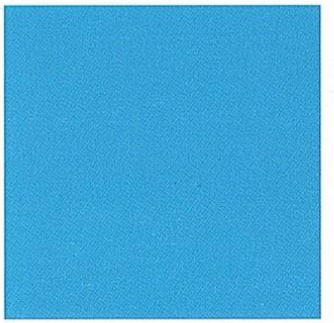

1

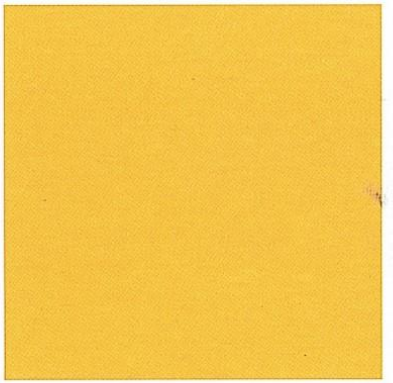

2

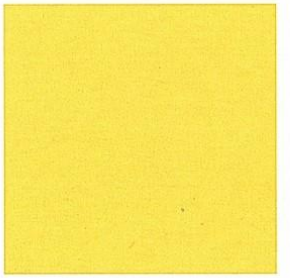

3

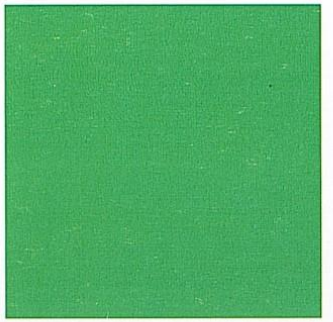

4

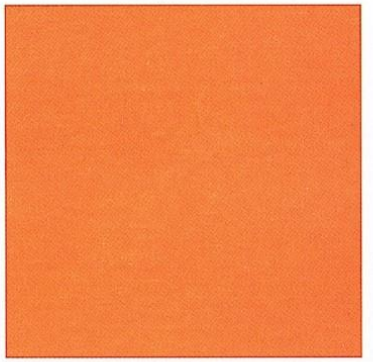

3 Из каких половинок можно сложить этот предмет?

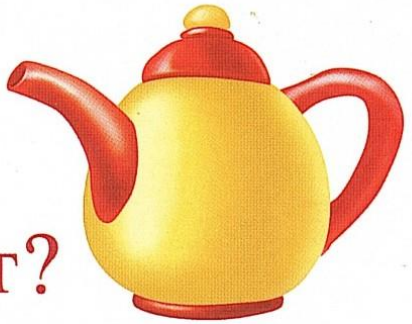

1

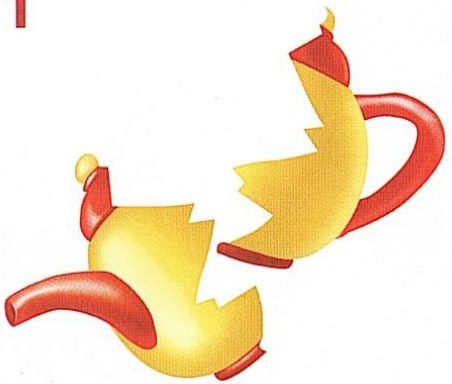

2

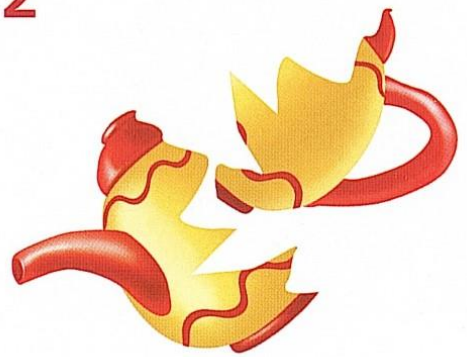

3

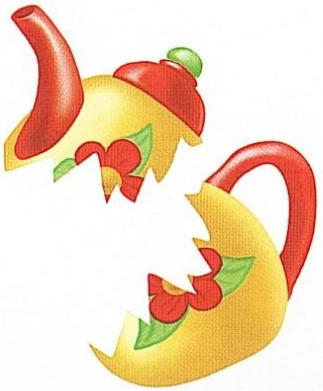

4

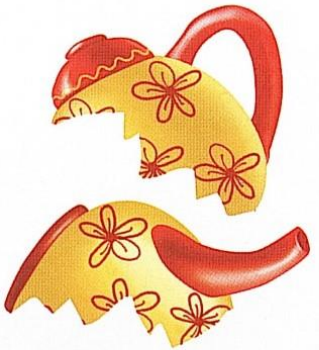

4 Какой из этих предметов самый маленький по размеру?

1

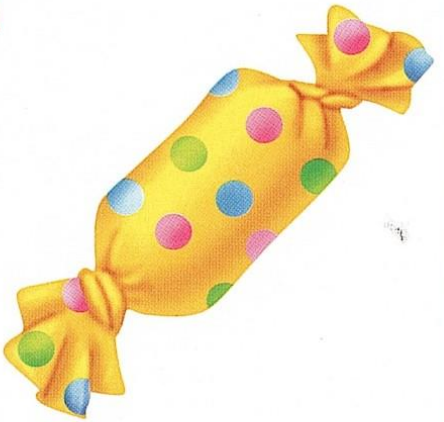

2

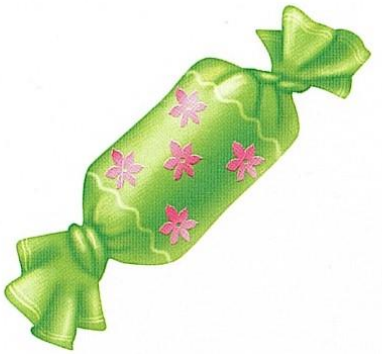

3

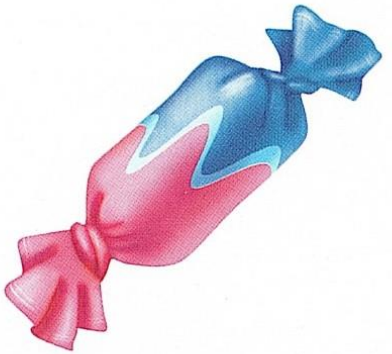

4

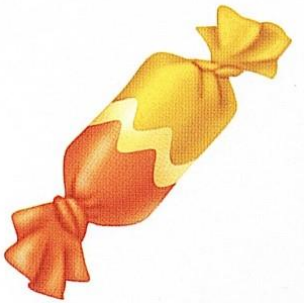

5 Выбери бусинку, которая подходит к этим бусам.

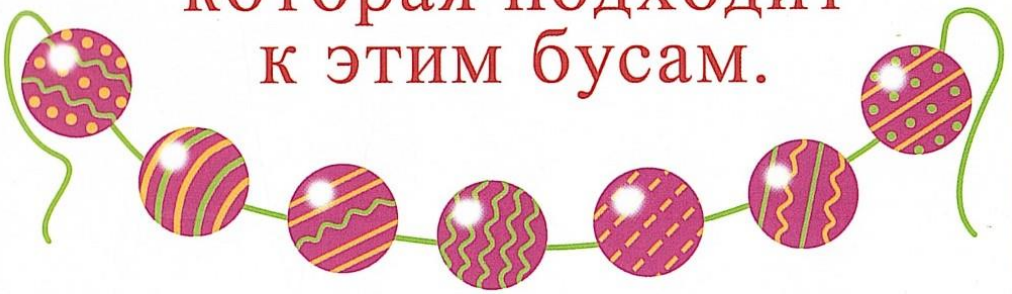

1

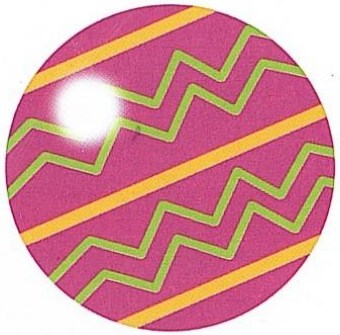

2

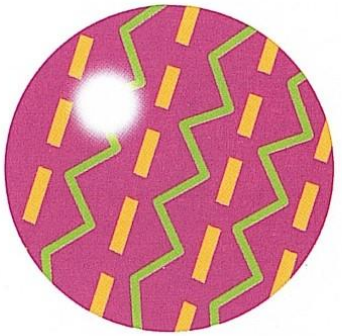

3

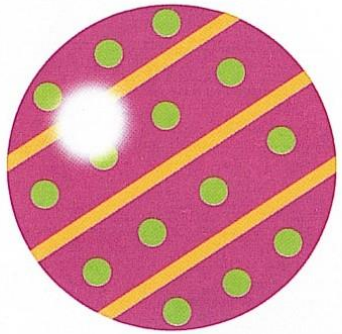

4

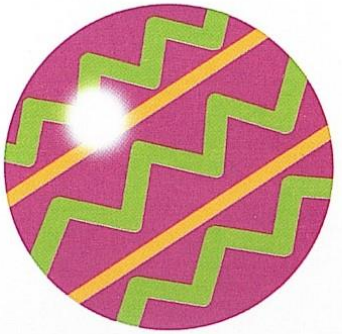

6 Подбери подходящую заплатку.

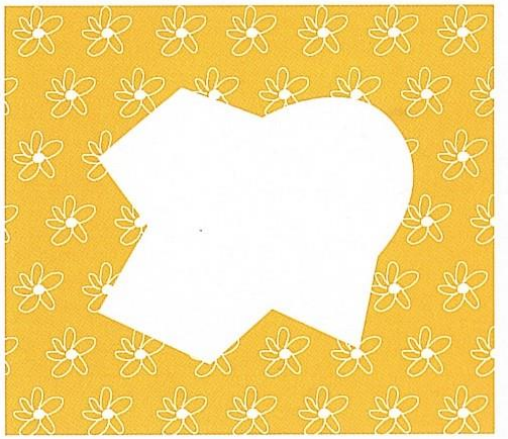

1

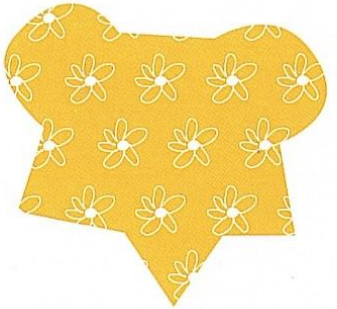

2

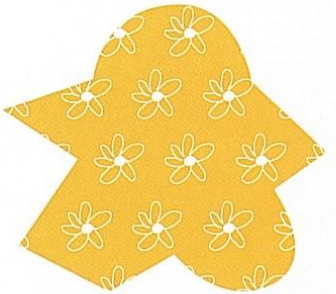

3

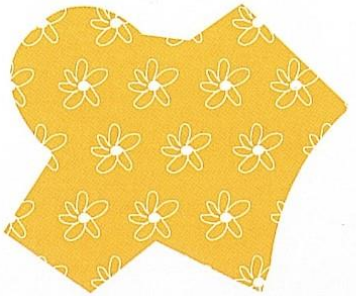

4

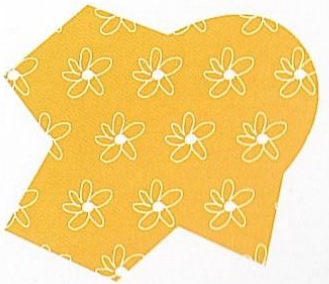

7 Выбери точно такой же предмет.

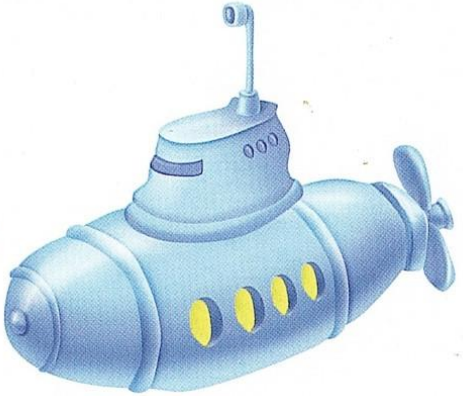

1

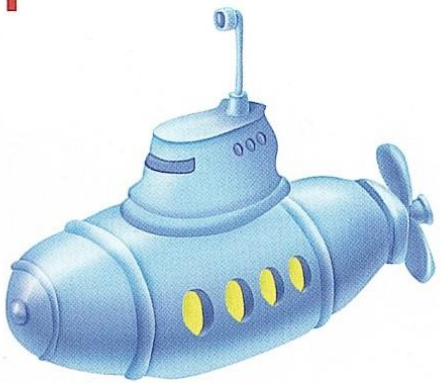

2

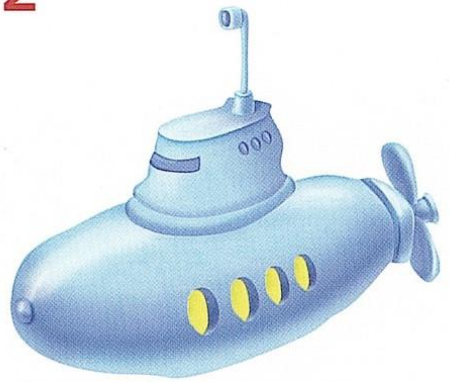

3

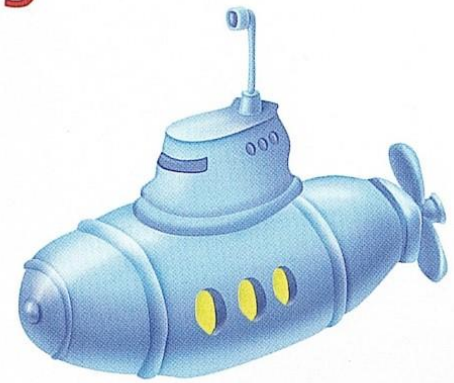

4

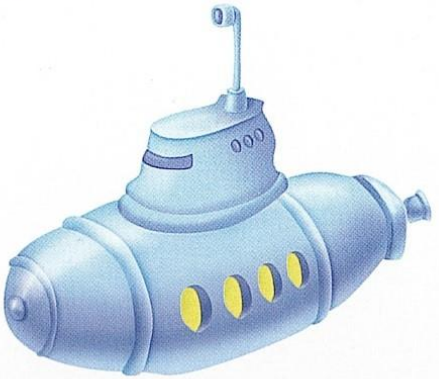

8 Фрагмент какого предмета здесь изображён?

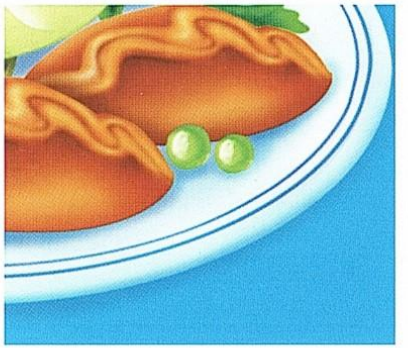

1

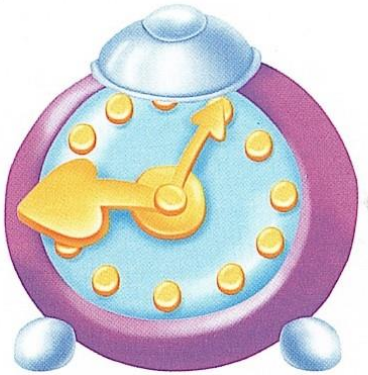

2

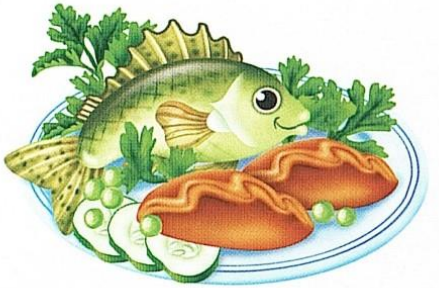

3

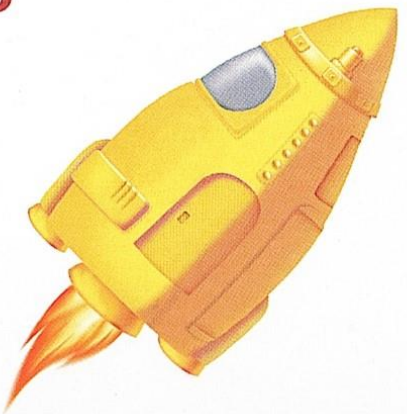

4

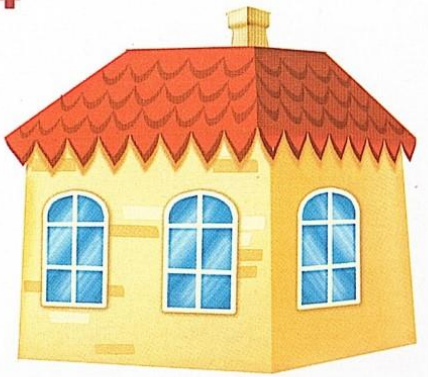

9 Какого предмета нет на этой картинке?

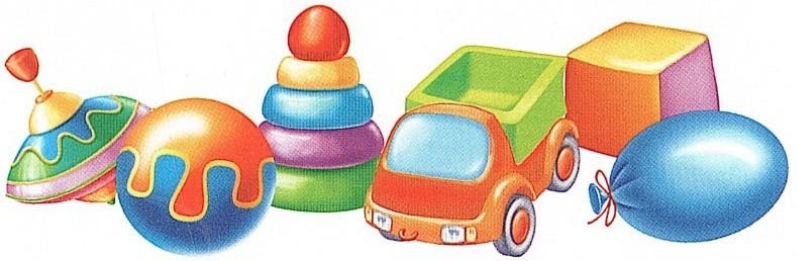

1

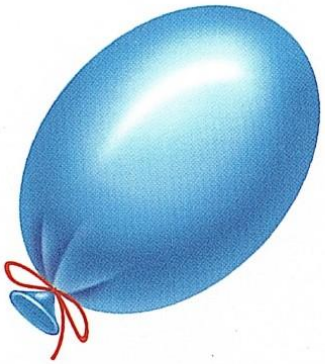

2

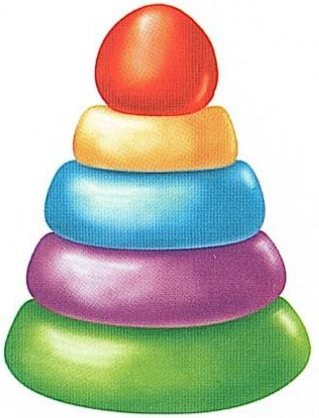

3

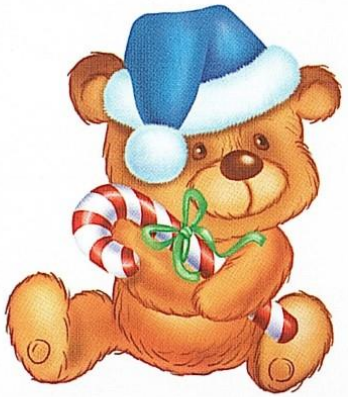

4

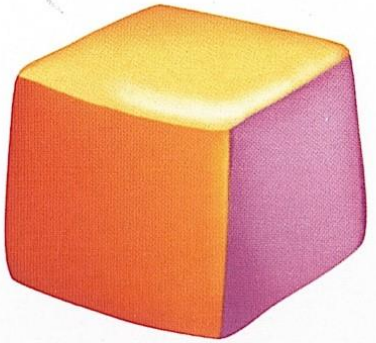

10 Какой фрагмент соответствует этому изображению?

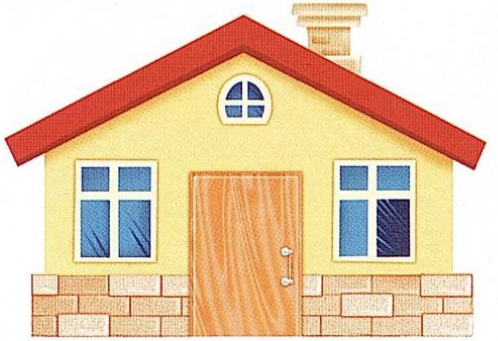

1

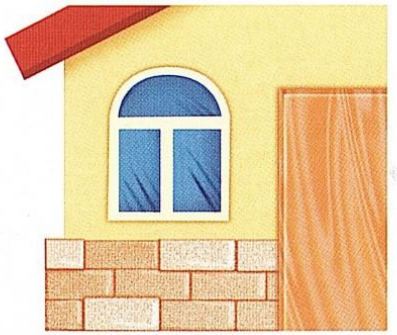

2

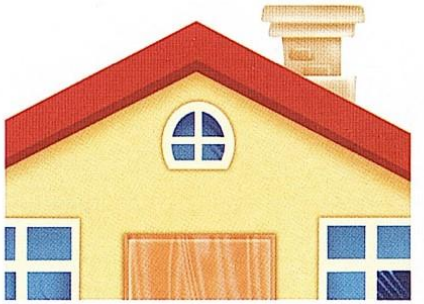

3

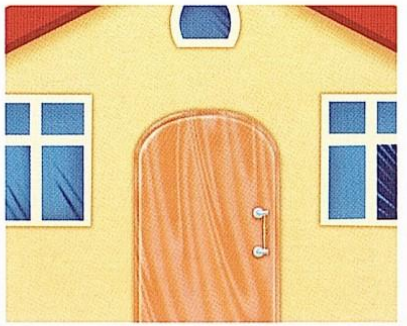

4

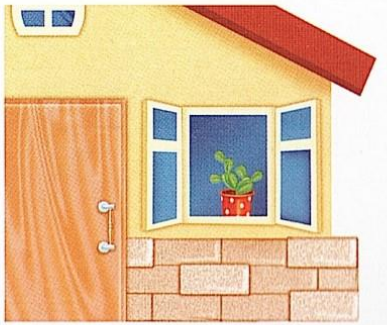

11 Выбери точно такой же предмет.

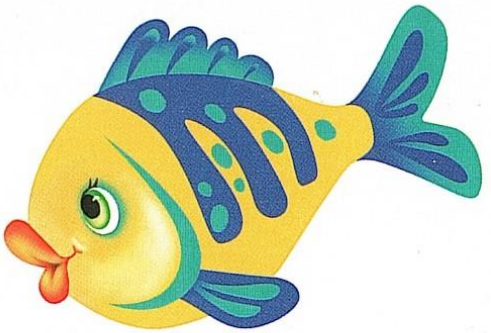

1

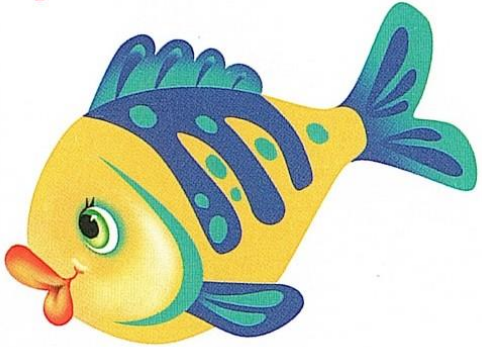

2

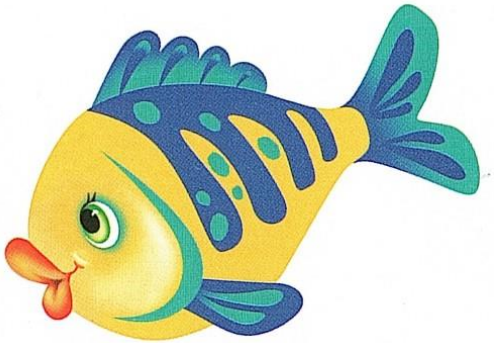

3

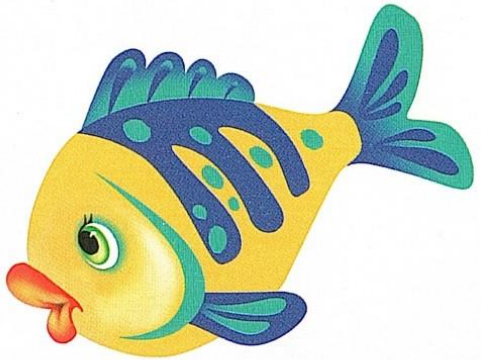

4

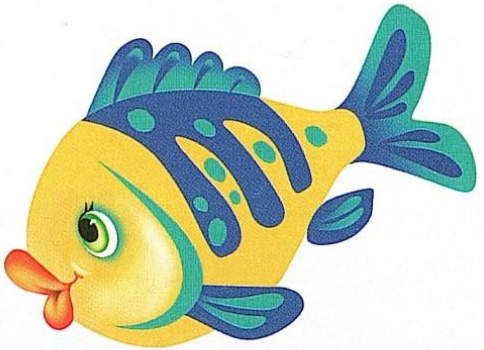

12 Найди вторую половинку этой бабочки.

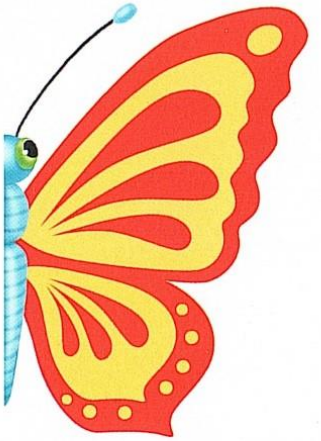

1

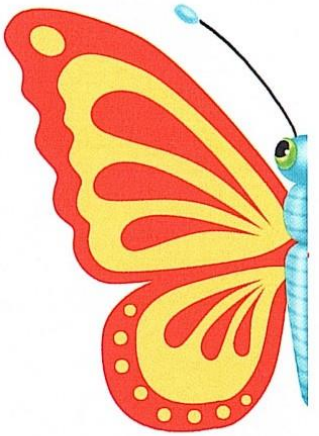

2

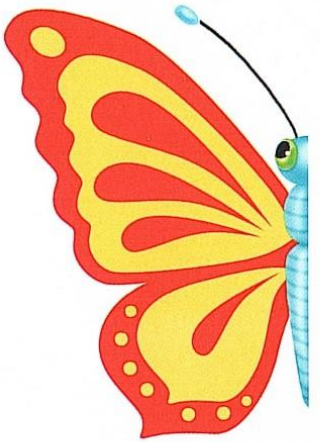

3

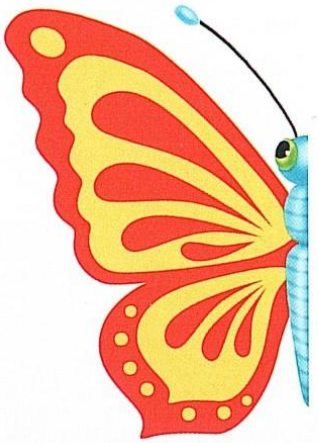

4

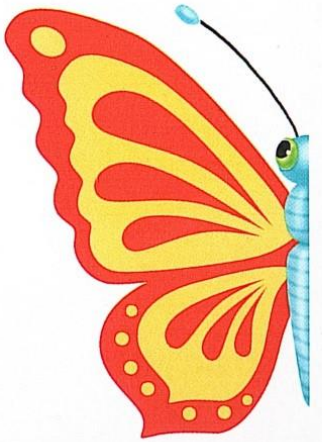

13 Выбери предмет, который отличается от всех остальных.

1

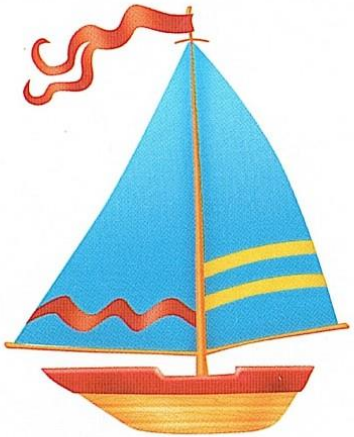

2

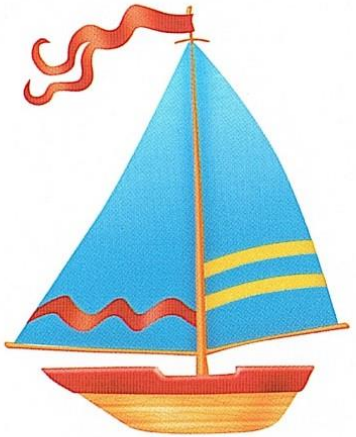

3

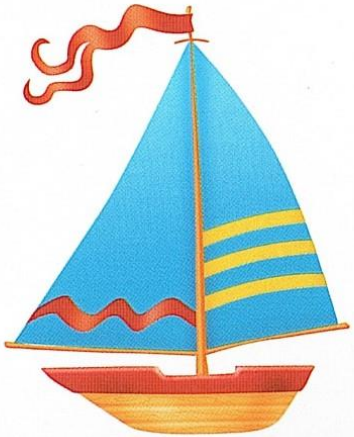

4

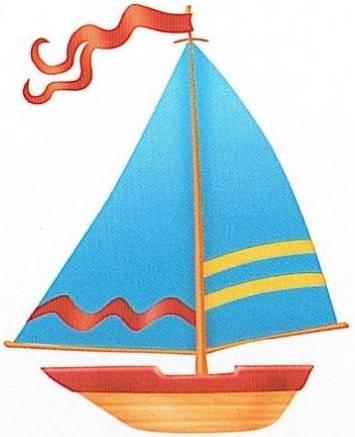

14 Контур какого предмета здесь изображён?

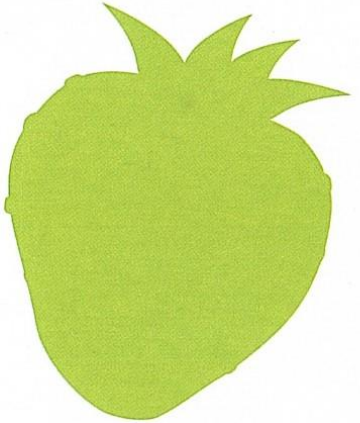

1

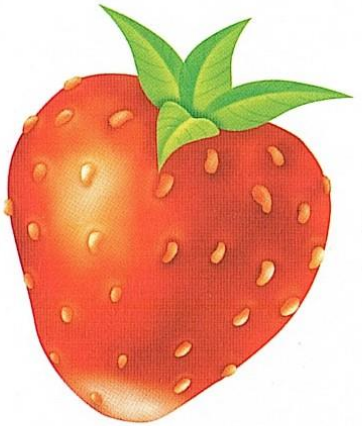

2

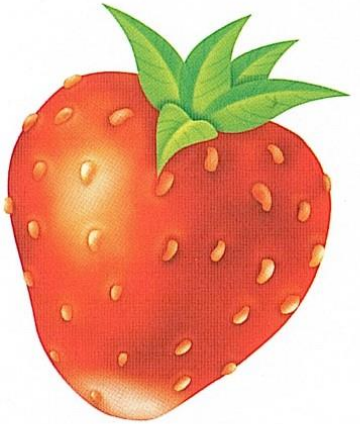

3

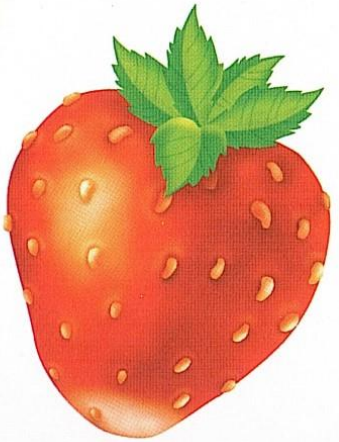

4

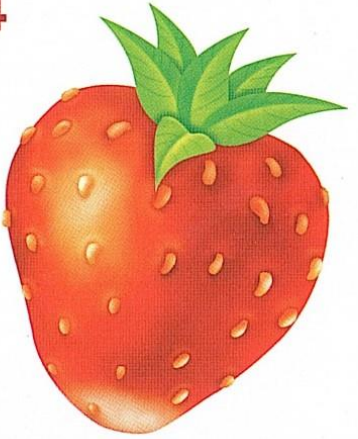

15 Какой предмет в этом ряду встречается один раз?

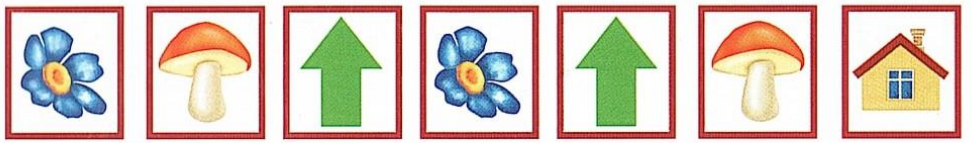

1

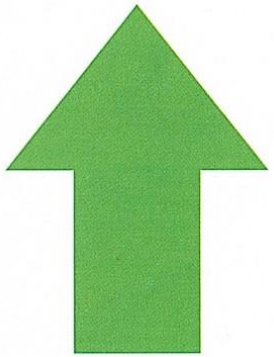

2

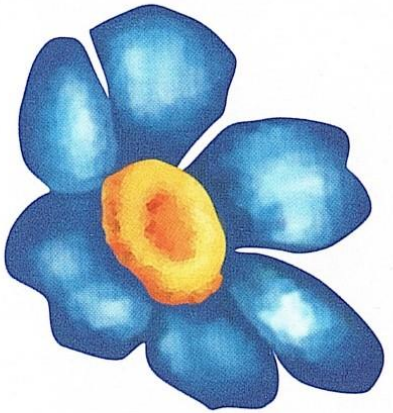

3

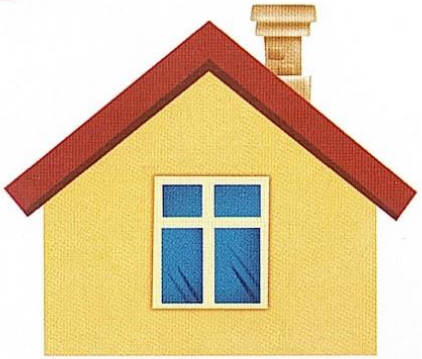

4

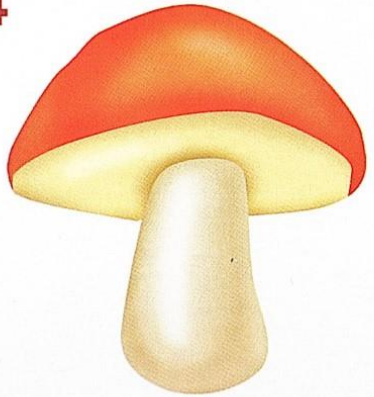

16 Выбери точно такую же фигуру.

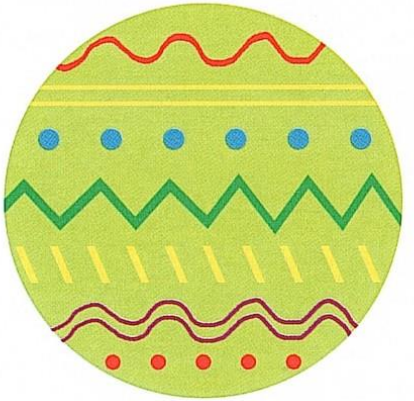

1

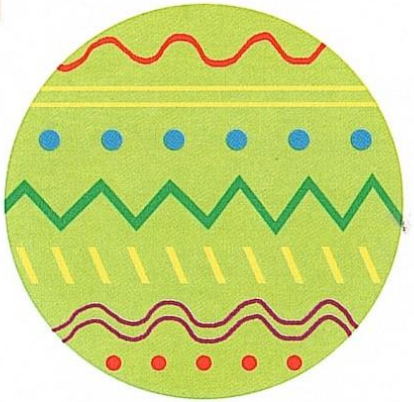

2

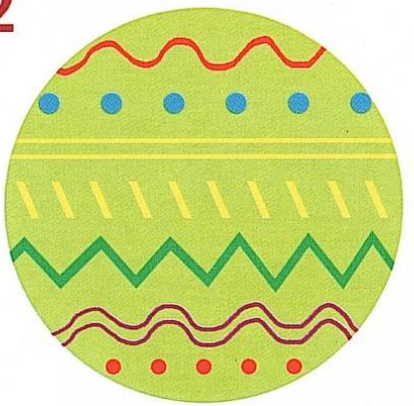

3

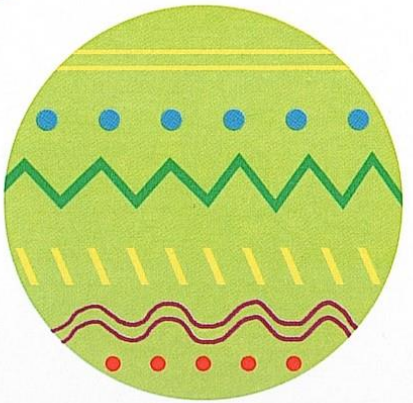

4

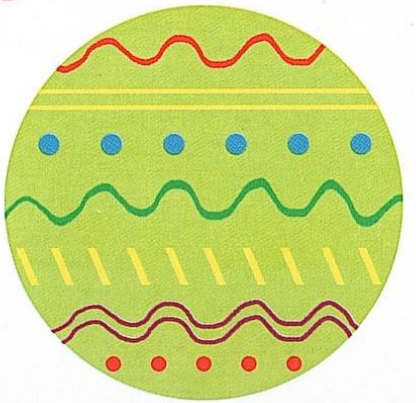

17 В какой упаковке лежит этот предмет?

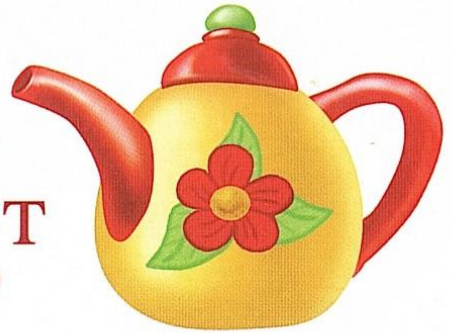

1

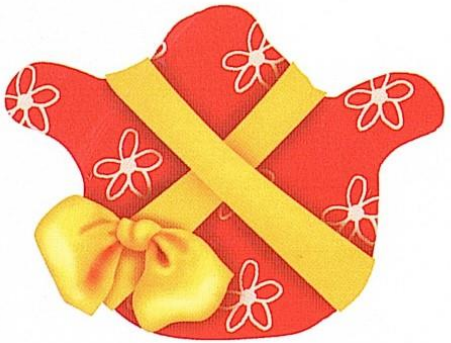

2

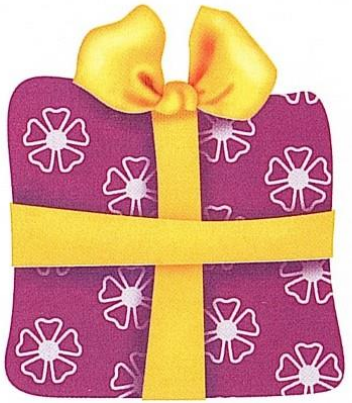

3

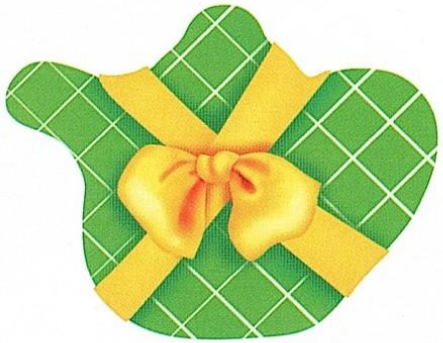

4

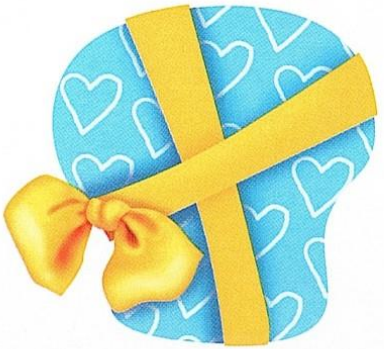

18 Выбери листок, который подходит к этой ветке.

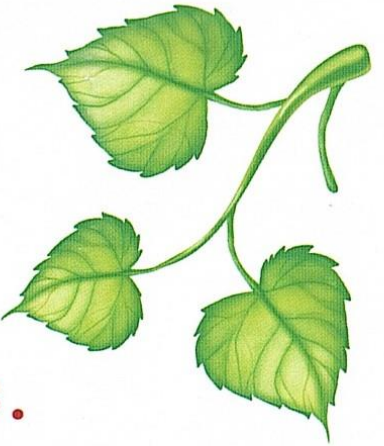

1

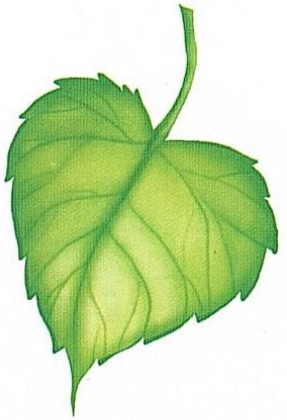

2

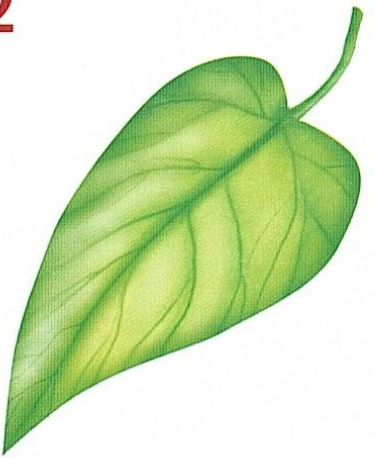

3

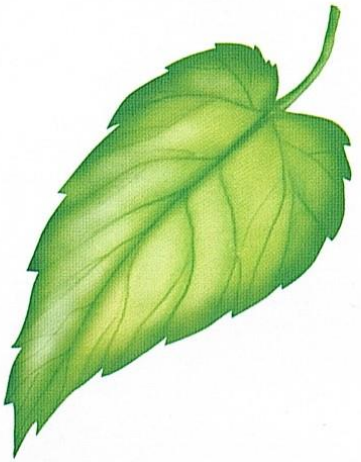

4

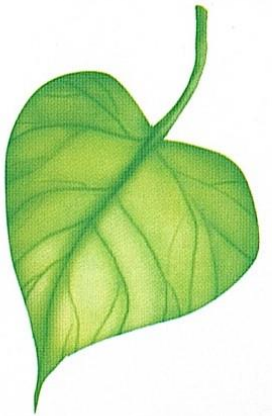

19 Выбери фигуру, которая отличается от всех остальных.

1

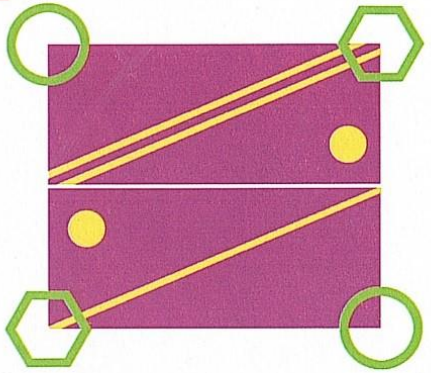

2

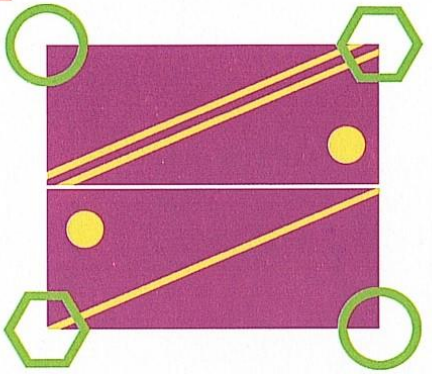

3

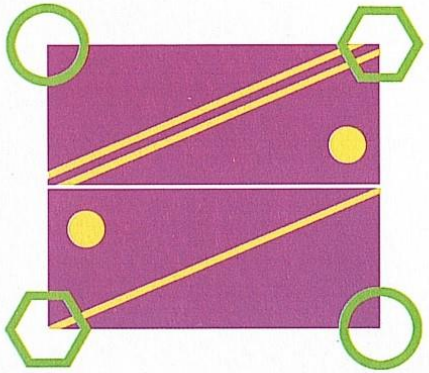

4

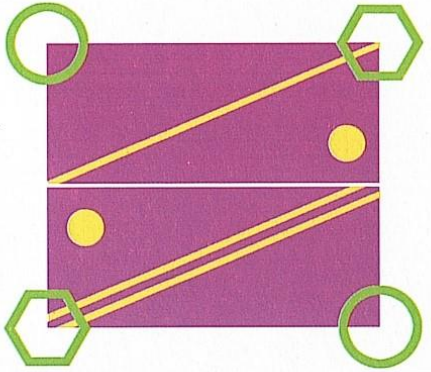

20 На какой из этих картинок присутствует этот предмет?

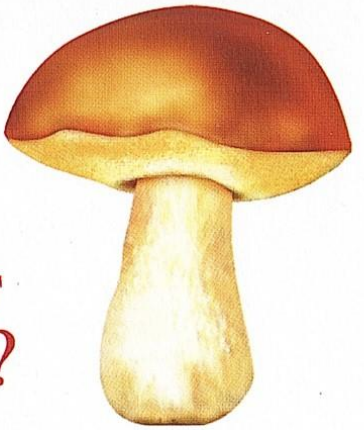

1

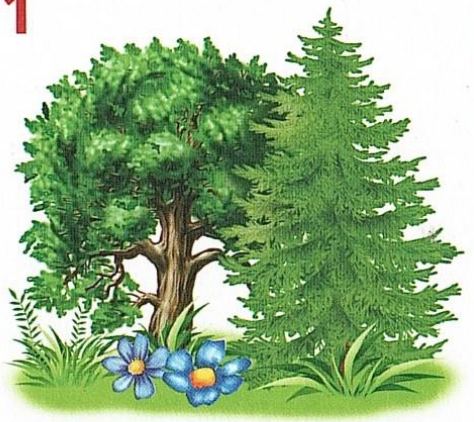

2

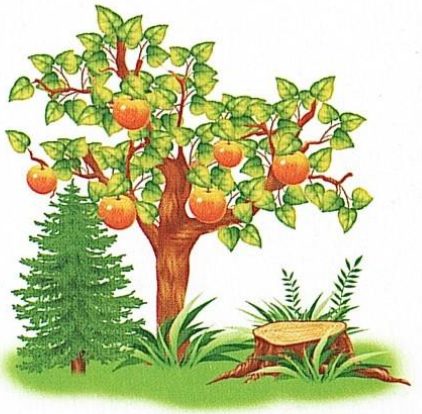

3

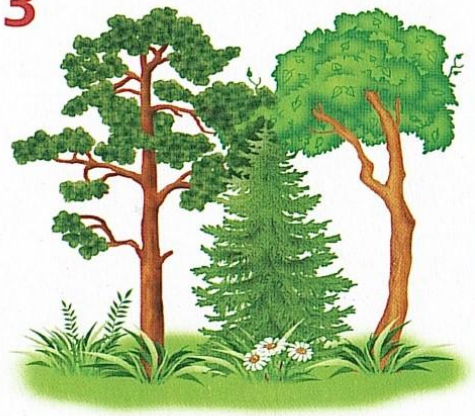

4

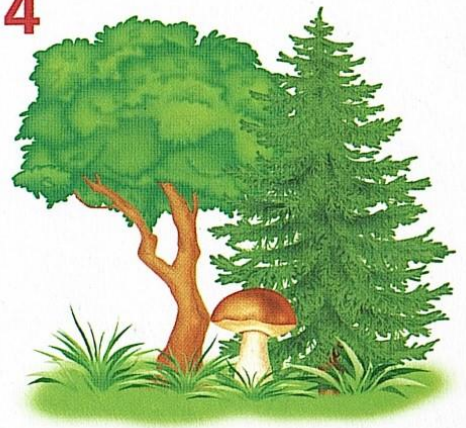

21 В каком из этих заданий присутствуют все эти фигуры?

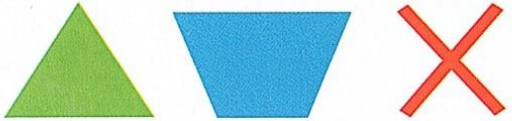

1

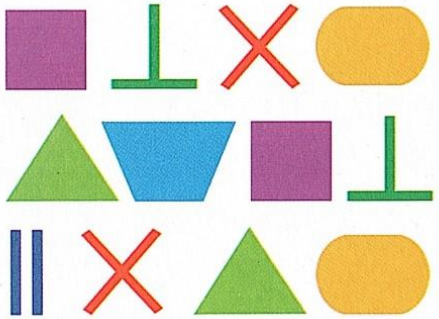

2

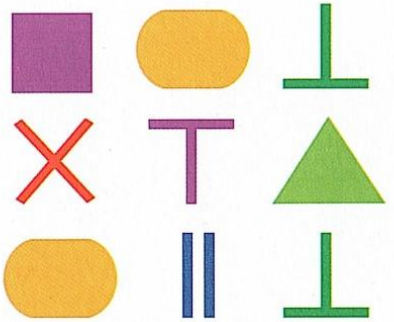

3

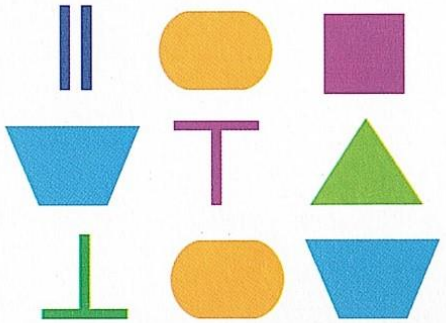

4

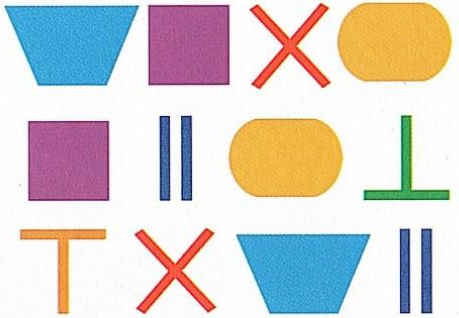

22 Выбери квадрат, в котором фигуры изображены точно так же.

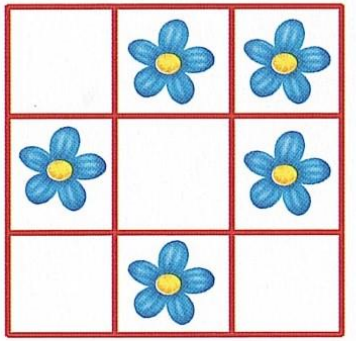

1

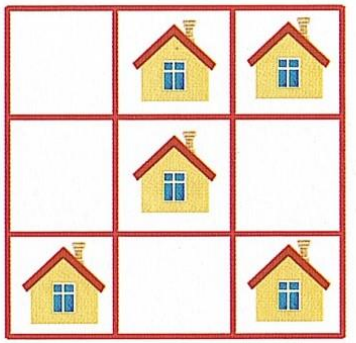

2

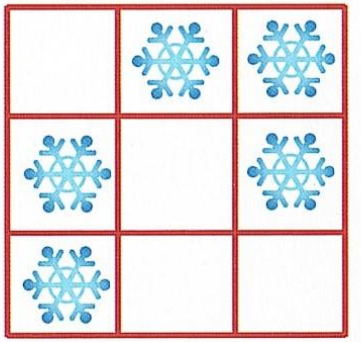

3

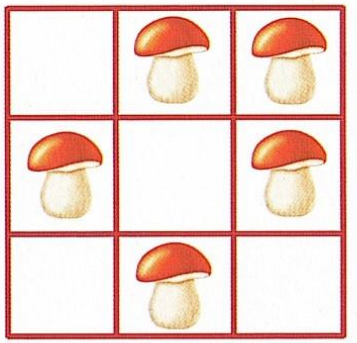

4

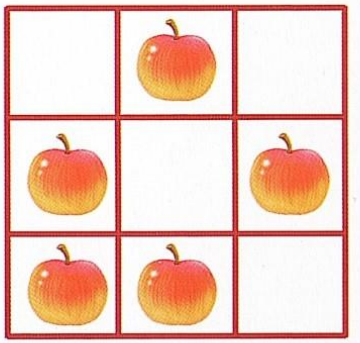

23 Выбери картинку, на которой один предмет заменили на другой.

1

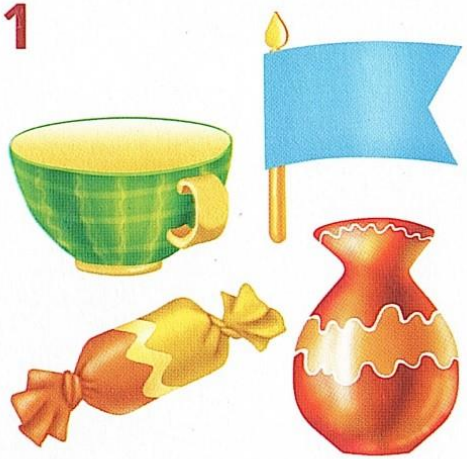

2

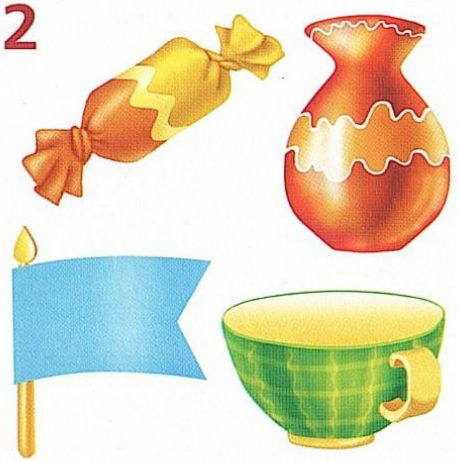

3

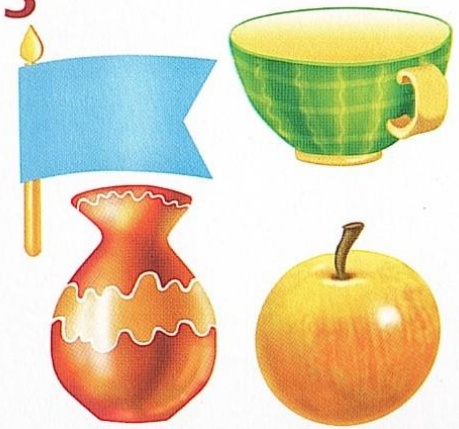

4

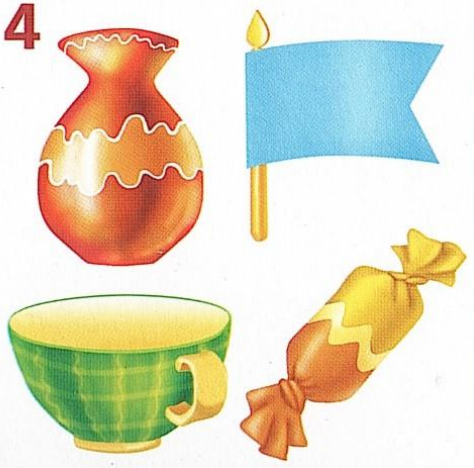

24 В какой группе присутствуют только эти предметы?

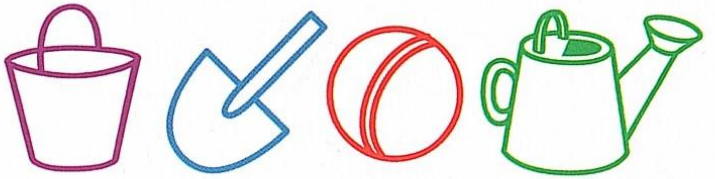

1

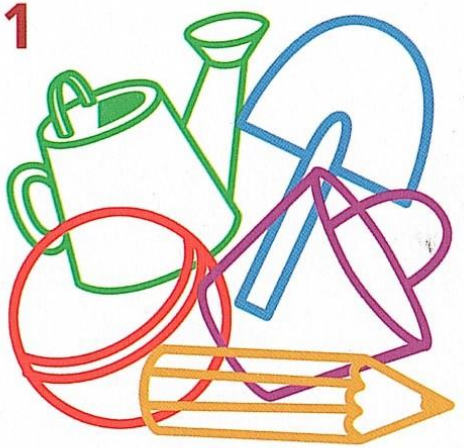

2

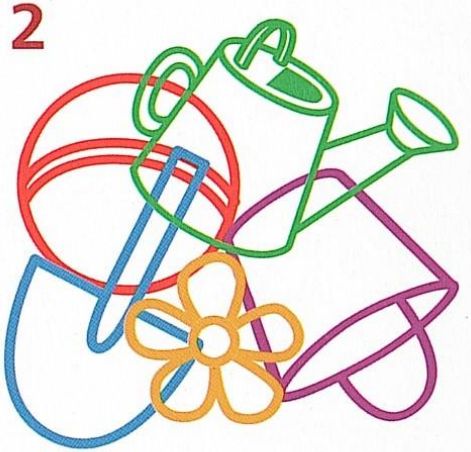

3

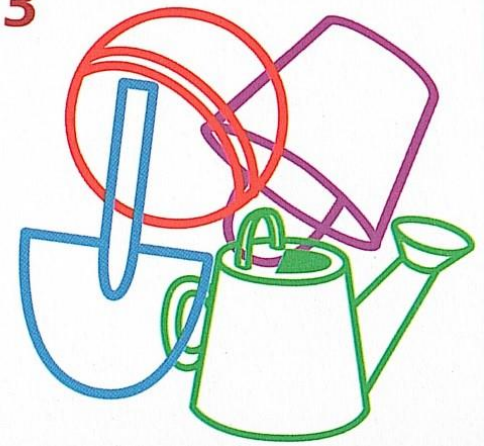

4

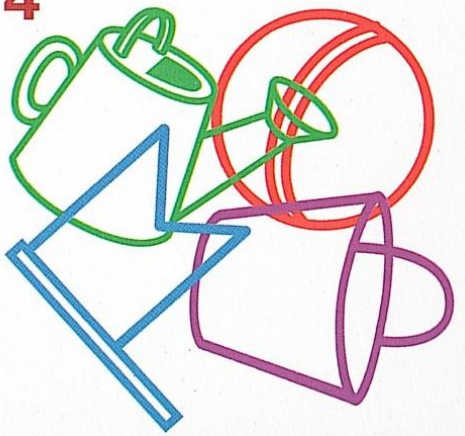

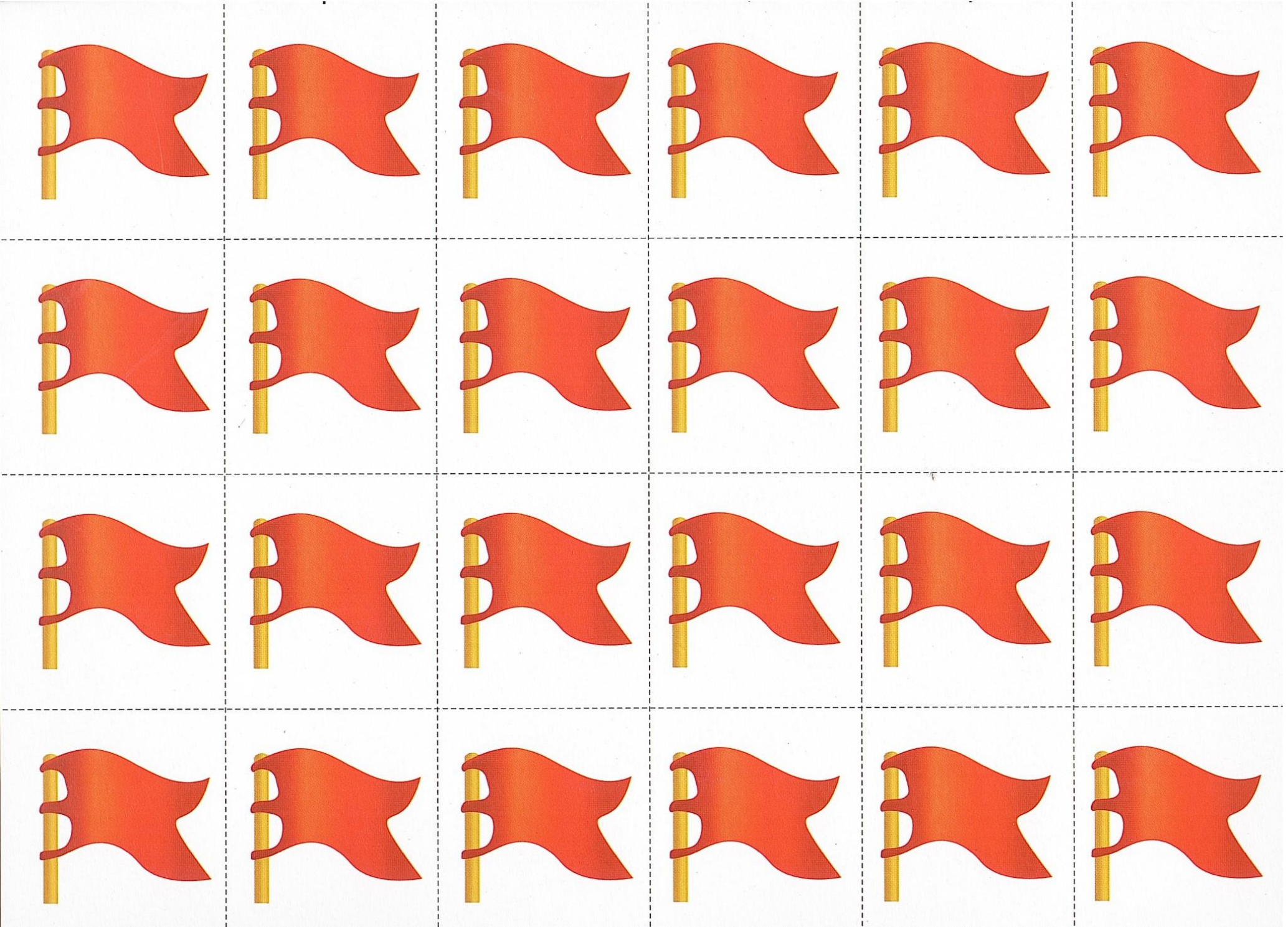