Готов ли ты к школе?

5-7 лет

Тестовые задания для проверки знаний детей

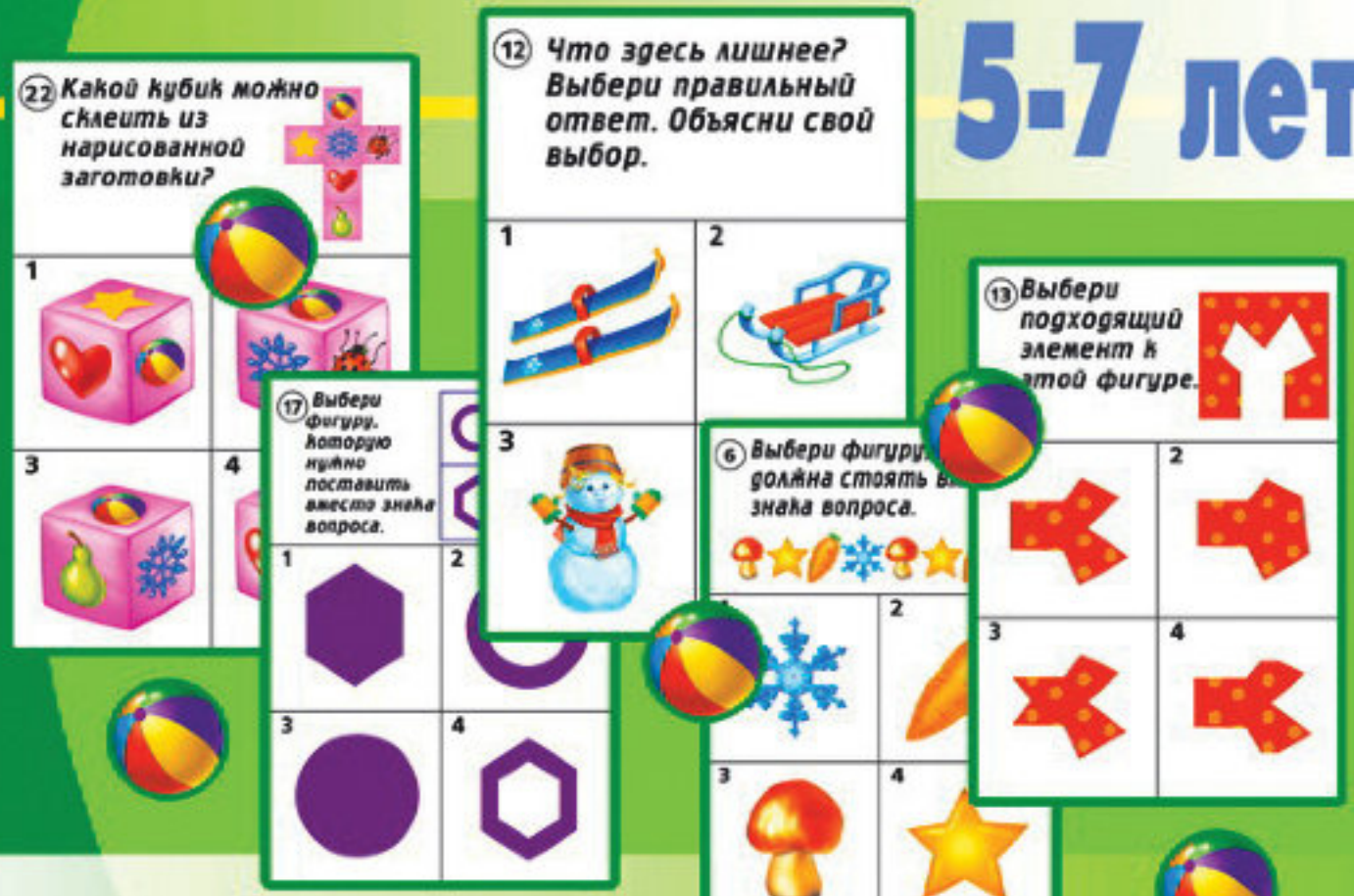

ВЕСНА

Мышление

ДИЗАЙН

www.igrushka-spb.ru

1 **Подбери подходящую по смыслу пару к этому предмету.**

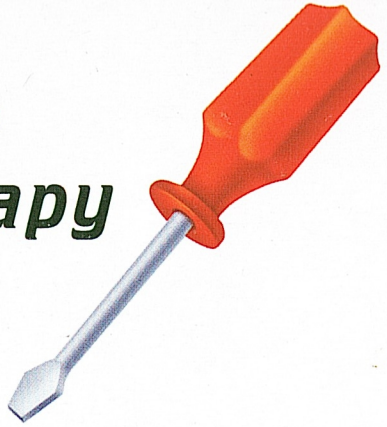

1

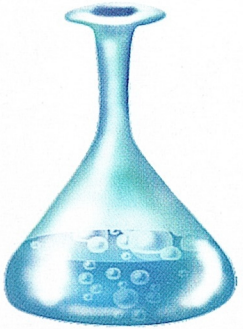

2

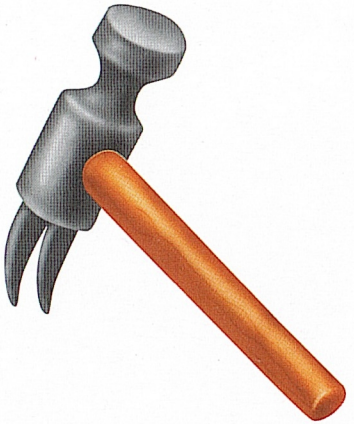

3

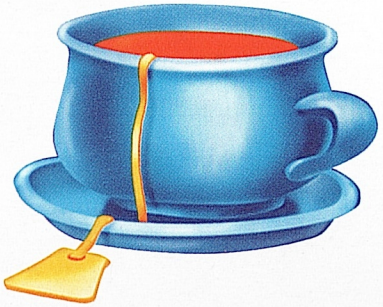

4

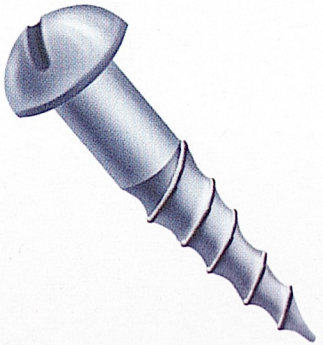

2 **Какая груша была в самом начале?**

1

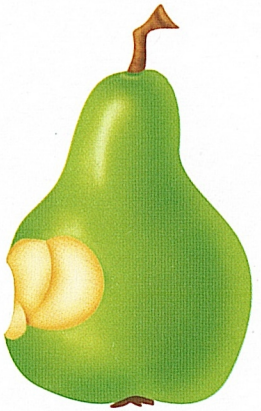

2

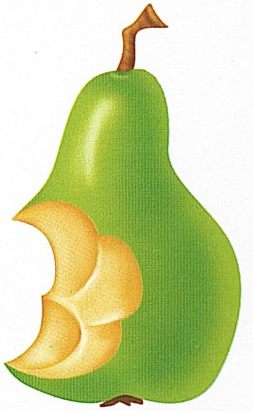

3

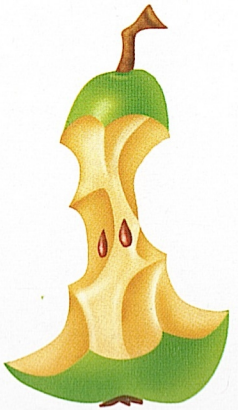

4

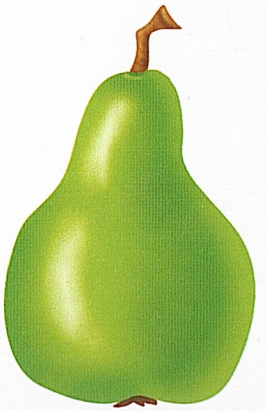

③ **Выбери, во что превратится этот предмет.**

СТУЛ БЕЗ СПИНКИ

1

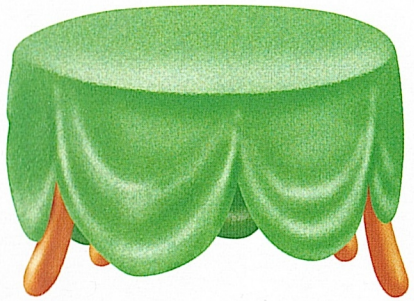

2

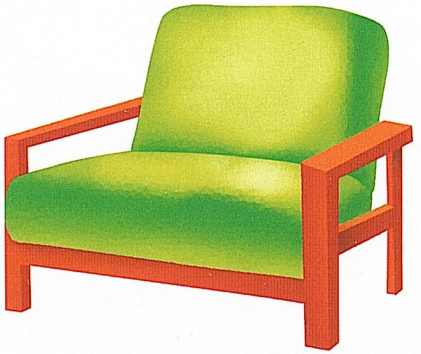

3

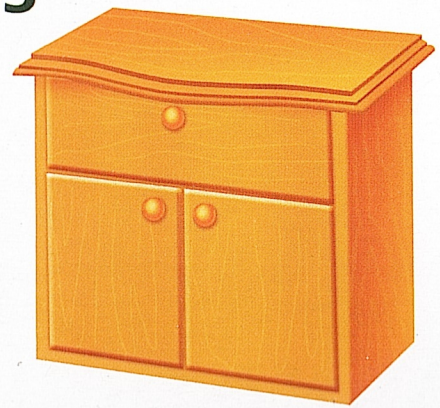

4

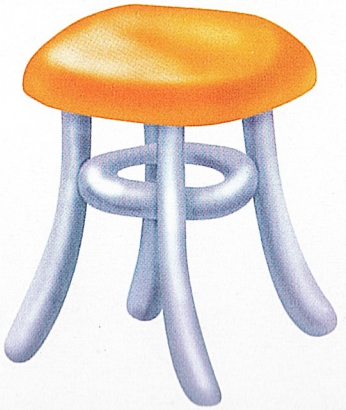

④ **Выбери, какой шарф начали вязать раньше других.**

1

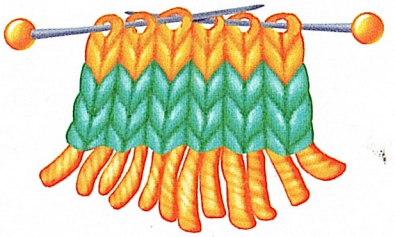

2

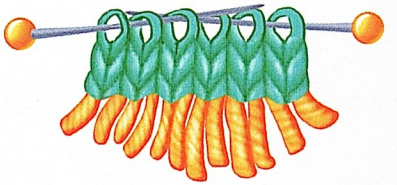

3

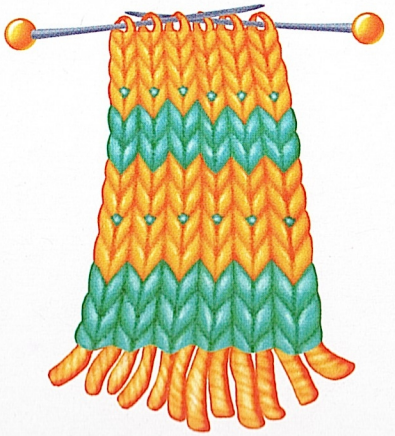

4

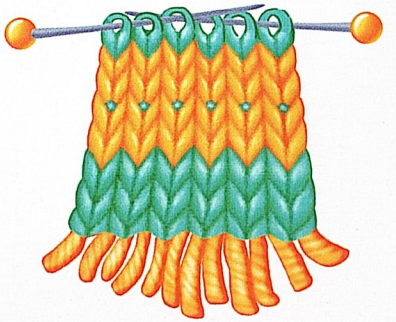

5 Какая из этих картинок правильная?

1

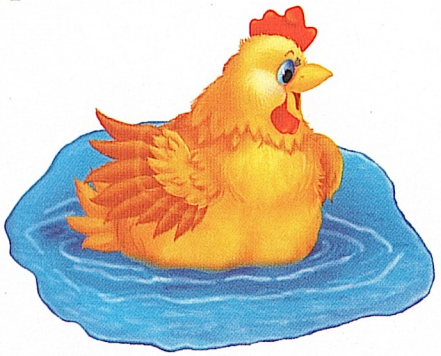

2

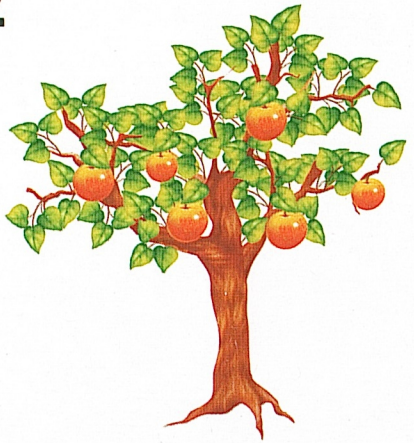

3

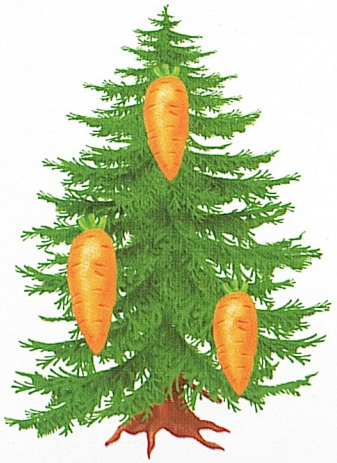

4

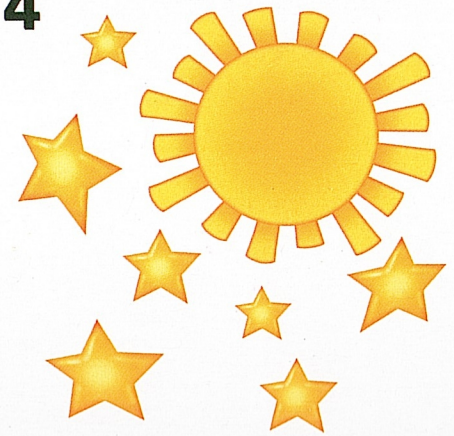

6 Выбери фигуру, которая должна стоять вместо знака вопроса.

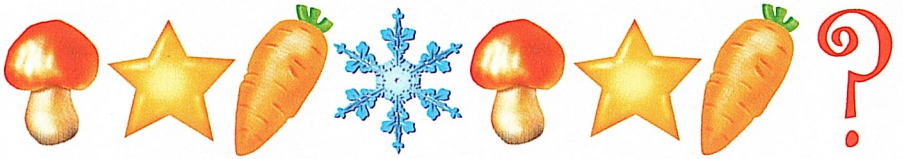

1

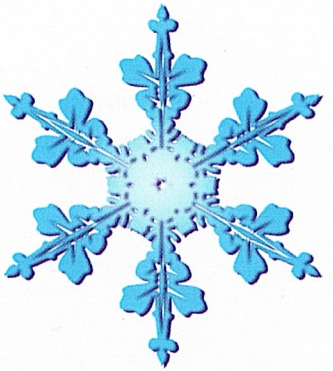

2

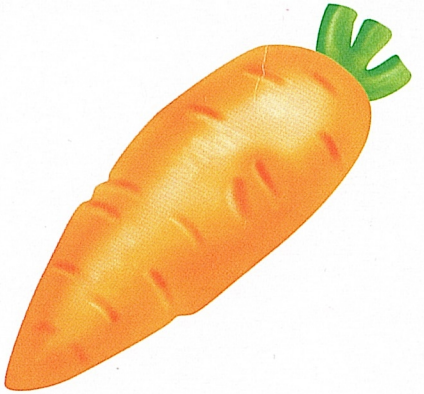

3

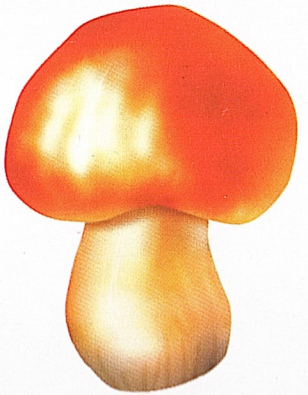

4

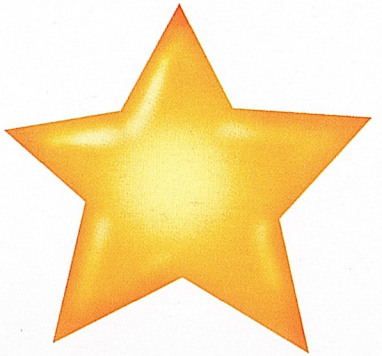

7 Какой детали у предмета не хватает?

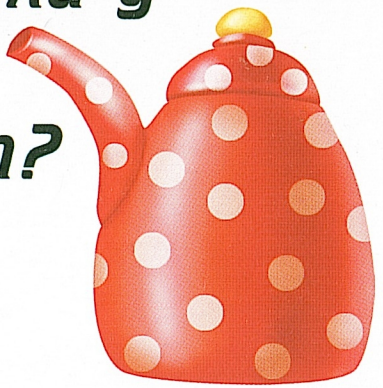

1

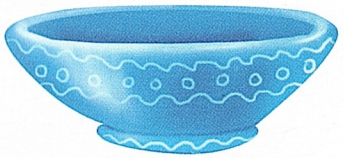

2

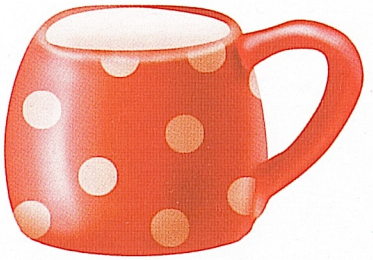

3

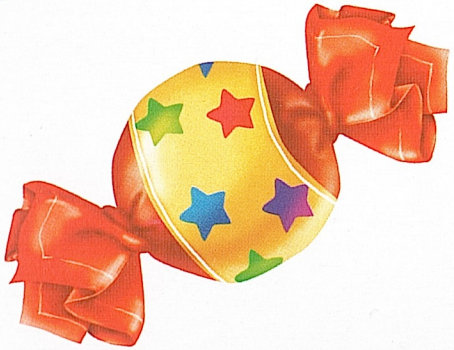

4

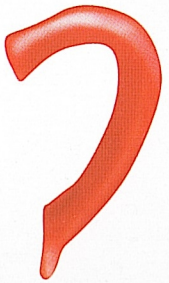

8 Подумай и закончи предложение.

Если брат старше сестры, то сестра...

1 умнее брата

2 старше брата

3 младше брата

4 добрее брата

9 Подбери подходящий элемент к этой фигуре.

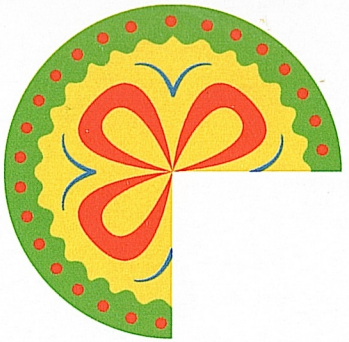

1

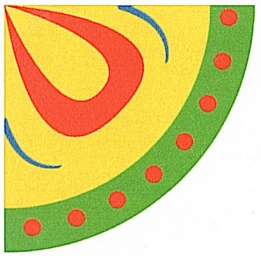

2

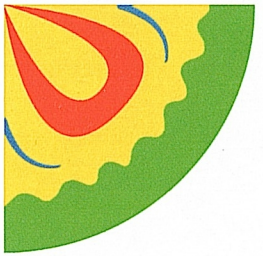

3

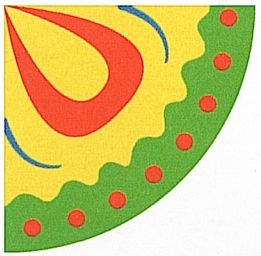

4

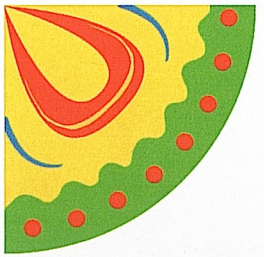

10 Выбери подходящий ответ вместо пустого квадрата.

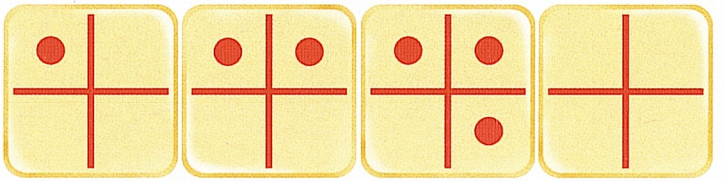

1

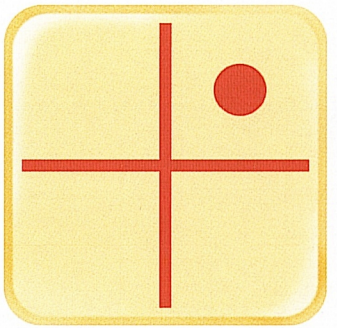

2

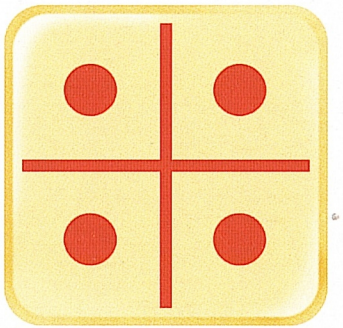

3

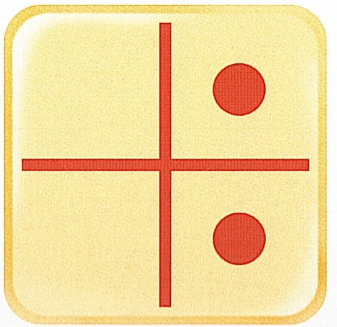

4

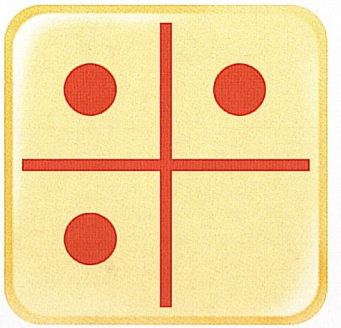

11 Что здесь лишнее? Выбери правильный ответ. Объясни свой выбор.

1

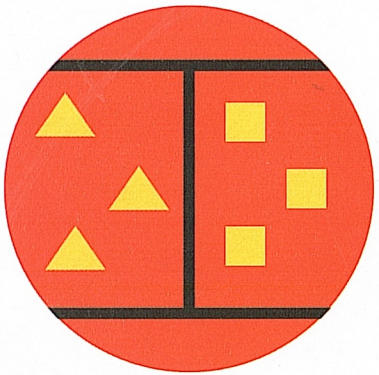

2

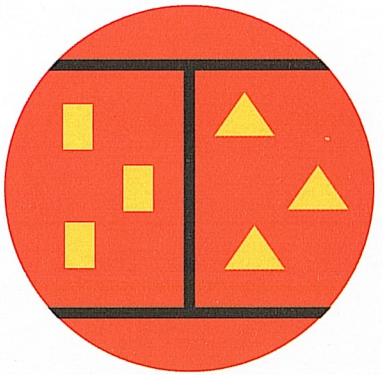

3

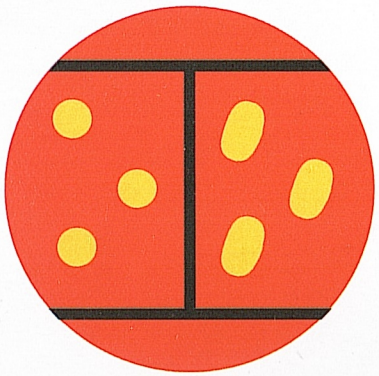

4

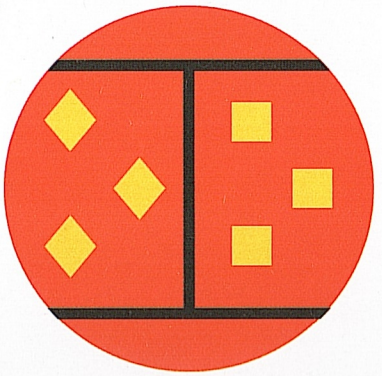

12 Что здесь лишнее? Выбери правильный ответ. Объясни свой выбор.

1

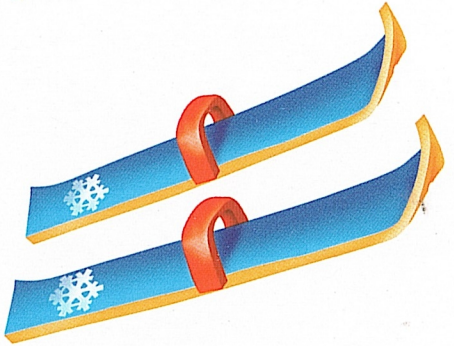

2

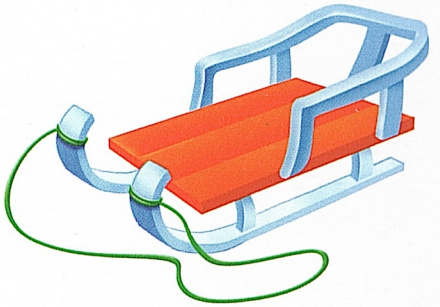

3

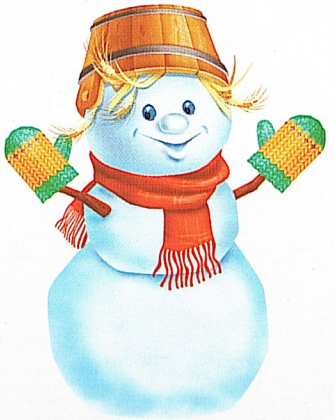

4

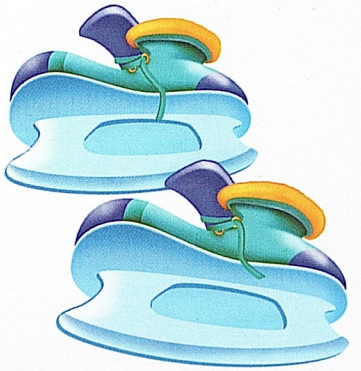

13 Выбери подходящий элемент к этой фигуре.

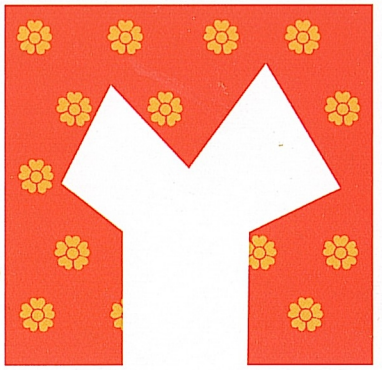

1

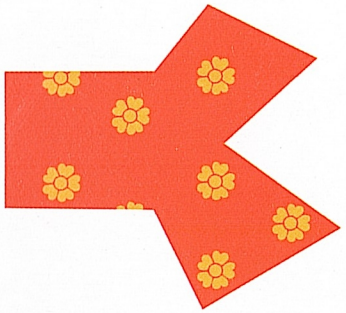

2

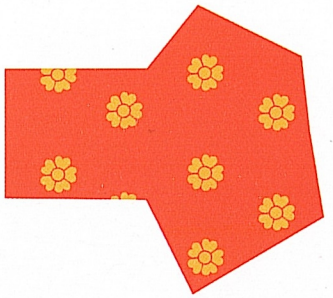

3

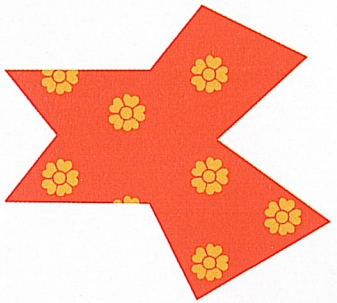

4

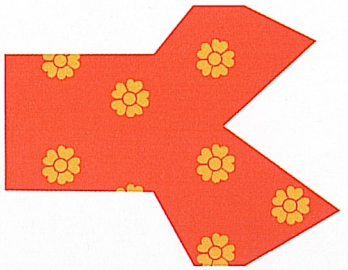

14 Выбери фигуру, которая состоит из этих частей.

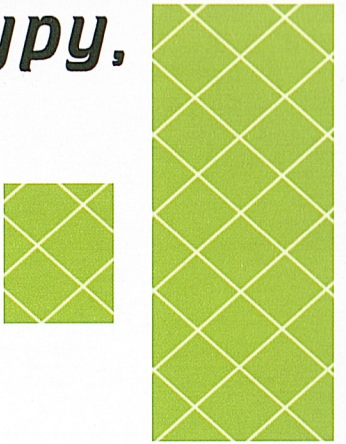

1

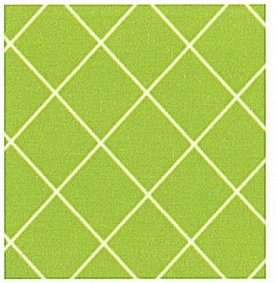

2

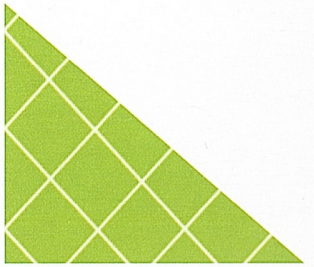

3

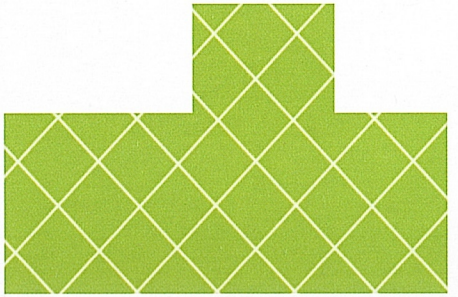

4

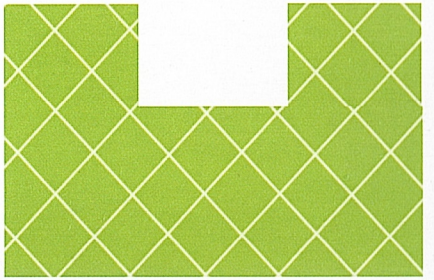

15 Выбери части этой фигуры.

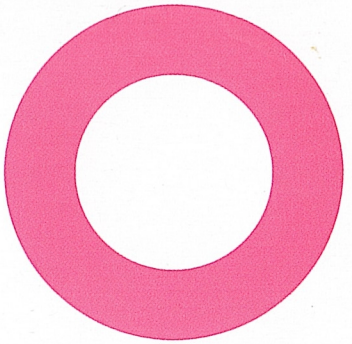

1

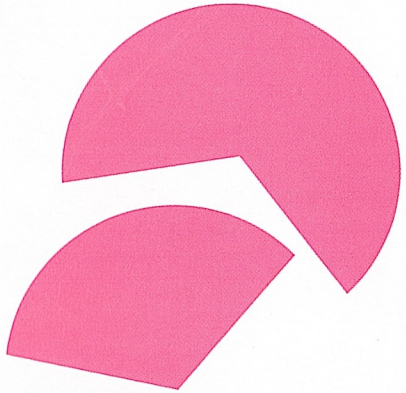

2

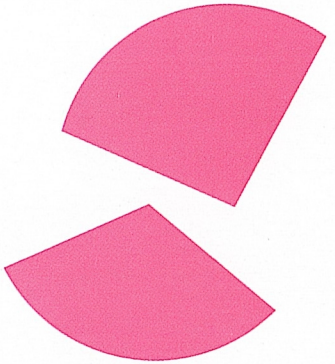

3

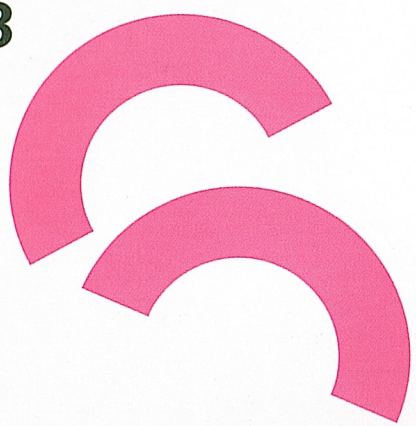

4

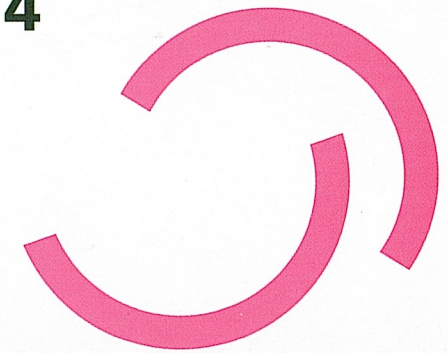

16 Подбери заплатку к коврику, не нарушая узор.

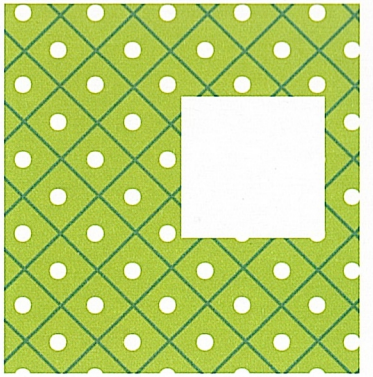

1

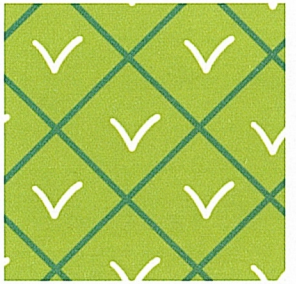

2

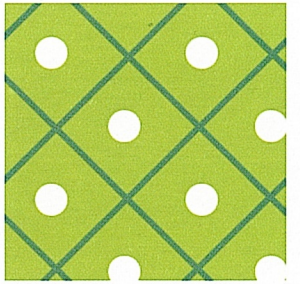

3

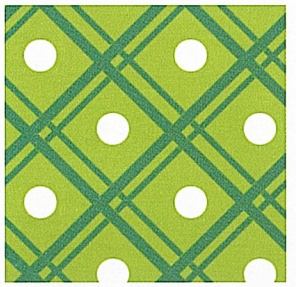

4

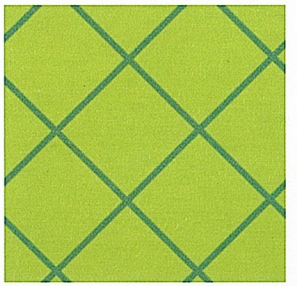

17 Выбери фигуру, которую нужно поставить вместо знака вопроса.

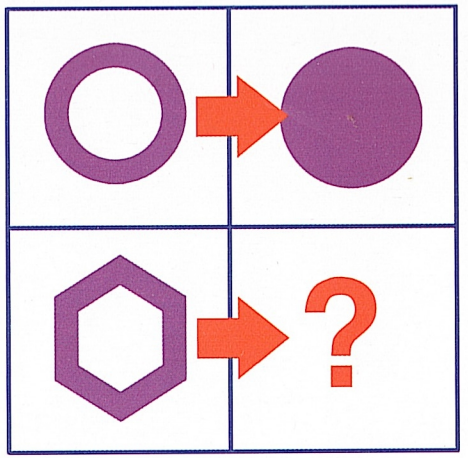

1

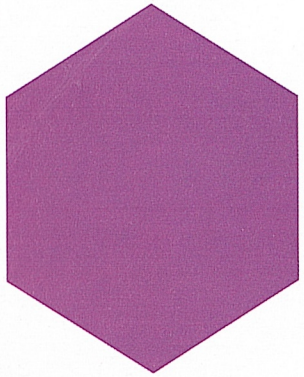

2

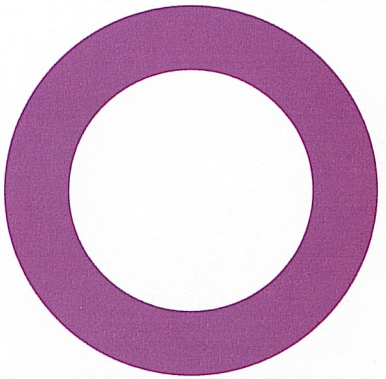

3

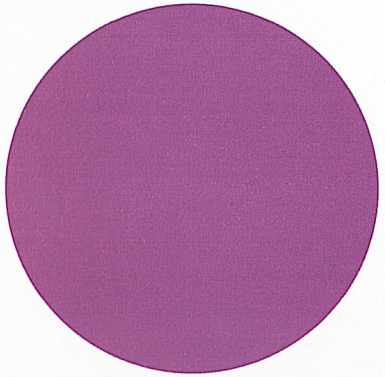

4

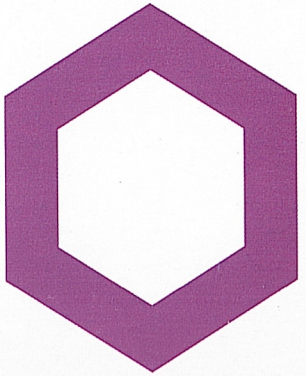

18 Выбери фигуру, которую нужно поставить вместо знака вопроса.

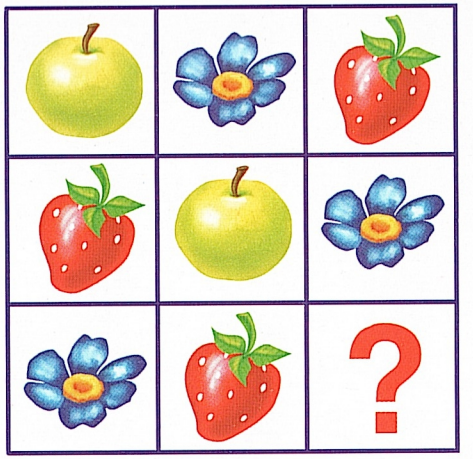

1

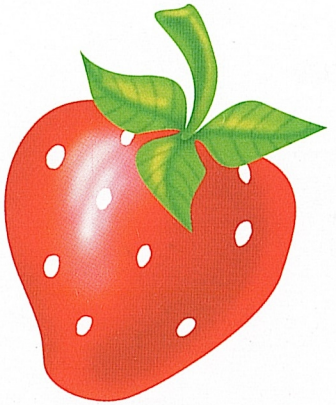

2

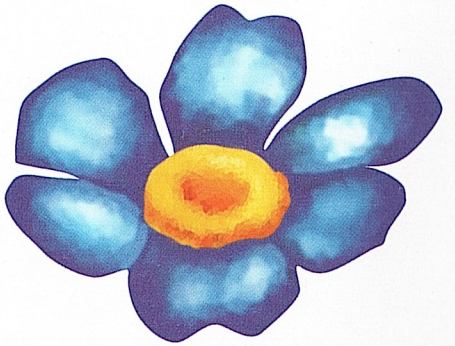

3

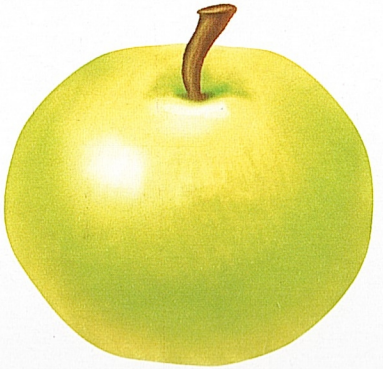

4

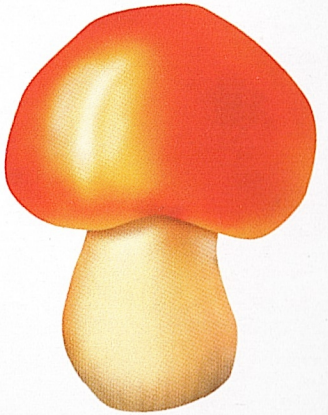

19 Выбери предмет, который нужно поставить вместо знака вопроса.

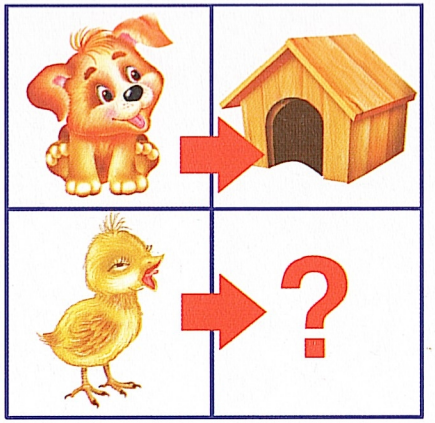

1

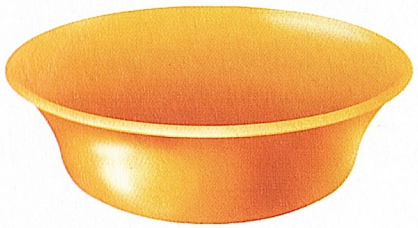

2

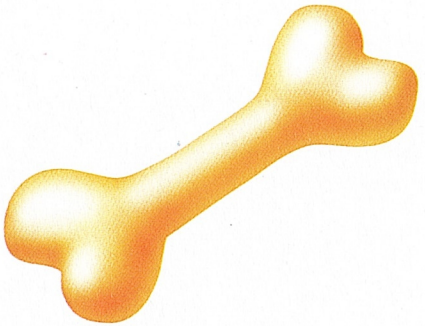

3

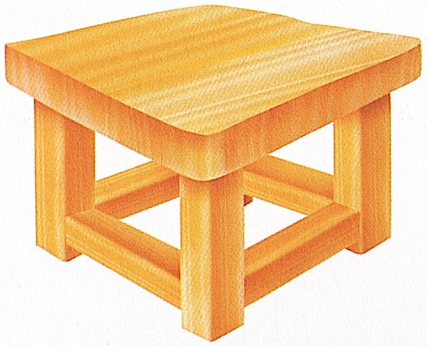

4

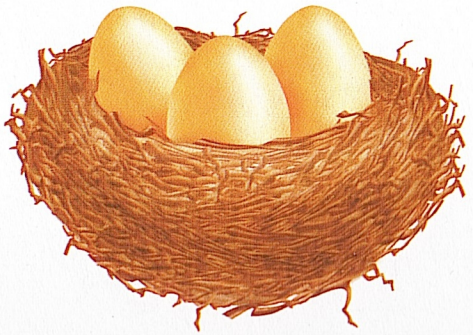

20 Реши задачу. Выбери правильный ответ.

По двору ходили гуси. У всех гусей Саша насчитал 6 лап. Сколько гусей гуляло во дворе?

1

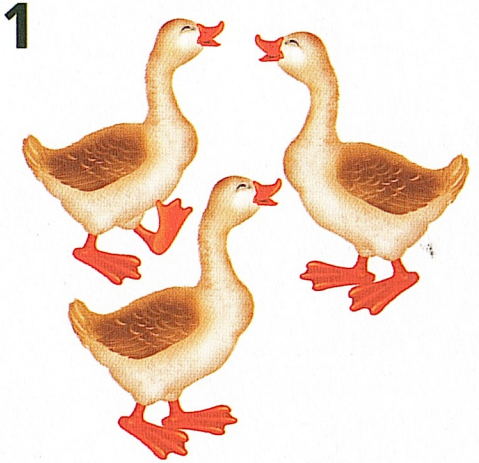

2

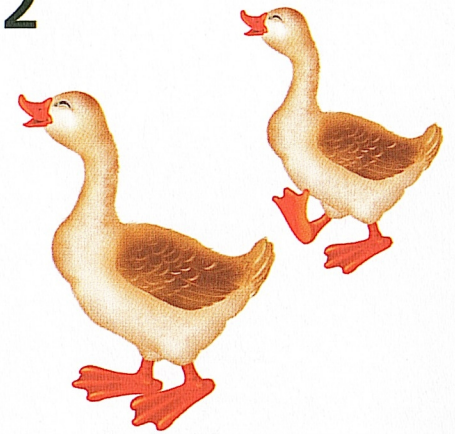

3

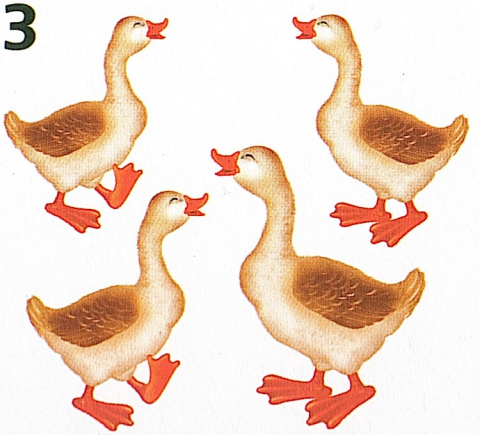

4

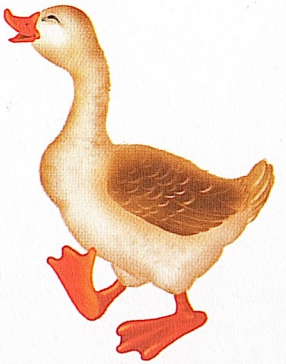

21 Салфетку сложили вчетверо и отрезали от неё часть. Как будет выглядеть салфетка в развёрнутом виде?

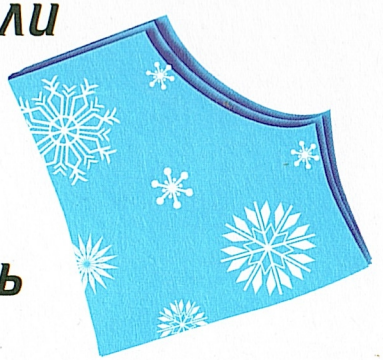

1

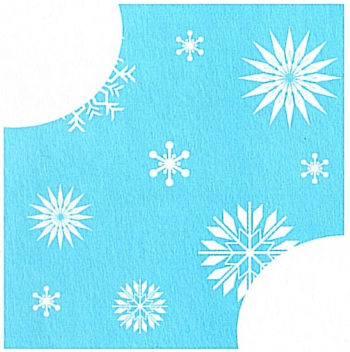

2

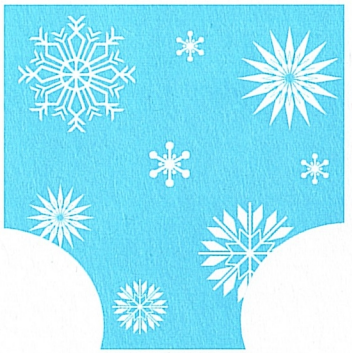

3

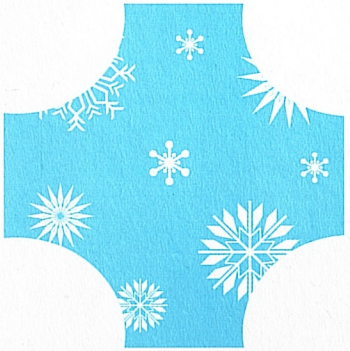

4

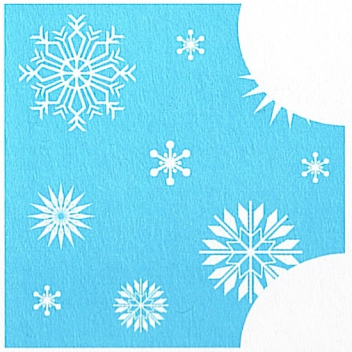

22 Какой кубик можно склеить из нарисованной заготовки?

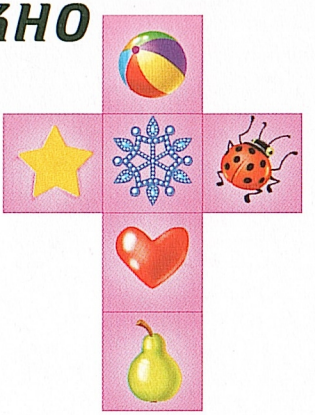

1

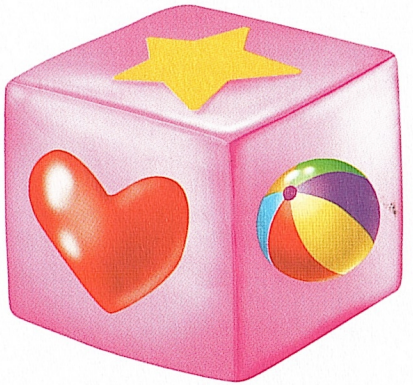

2

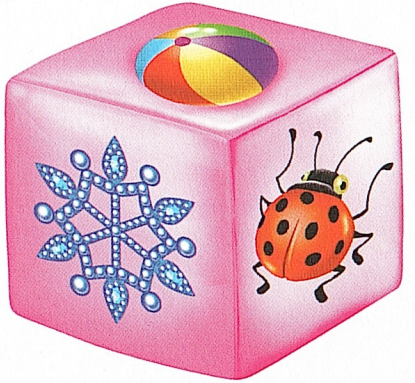

3

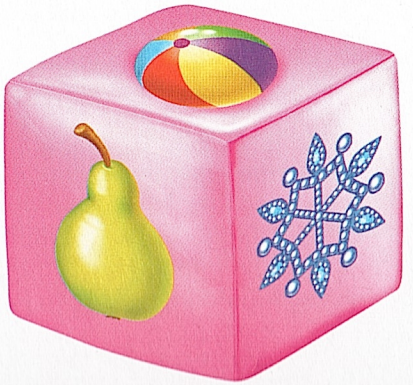

4

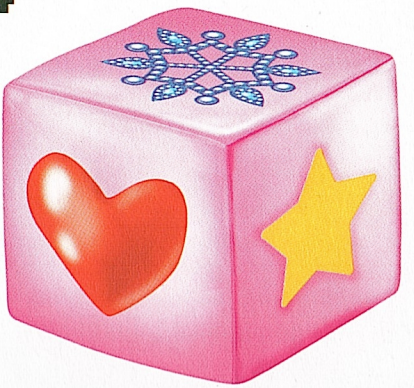

23 Папа приходит с работы позже, чем мама, а мама позже, чем дочь, а сын из школы – раньше, чем дочь. Кто приходит домой первым?

1

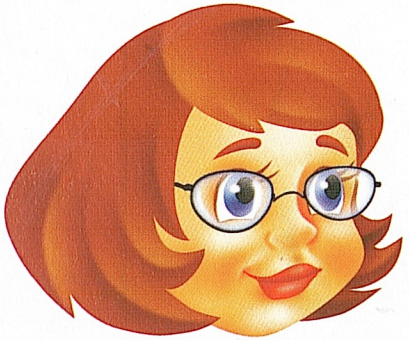

МАМА

2

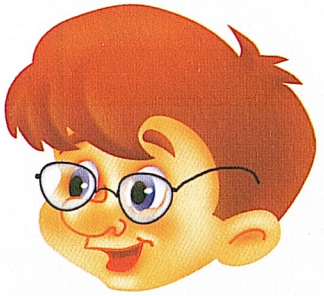

СЫН

3

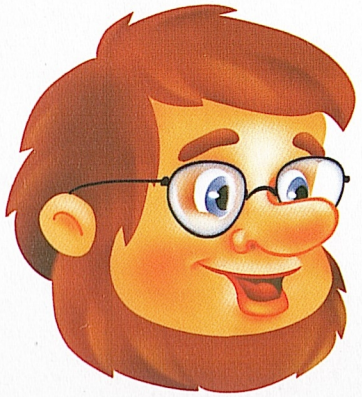

ПАПА

4

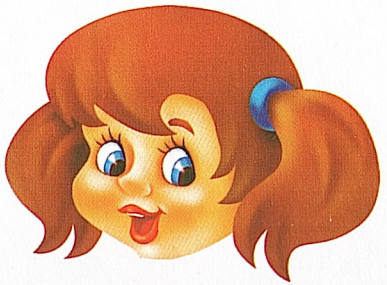

ДОЧЬ

24 Нарциссы расцветают раньше, чем тюльпаны, гладиолусы позже, чем тюльпаны, а астры позже, чем гладиолусы. Какие цветы расцветают последними?

1

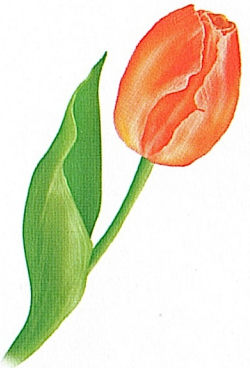

ТЮЛЬПАНЫ

2

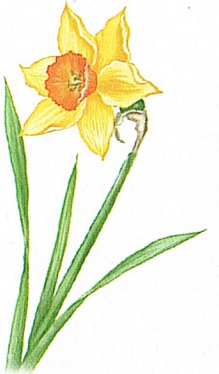

НАРЦИССЫ

3

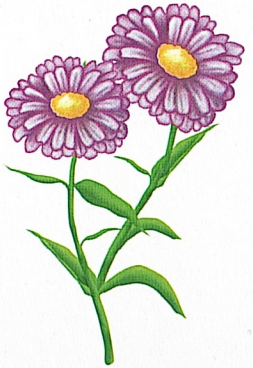

АСТРЫ

4

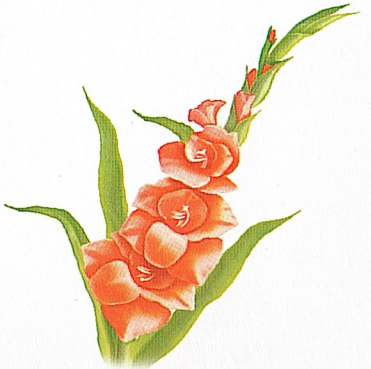

ГЛАДИОЛУСЫ

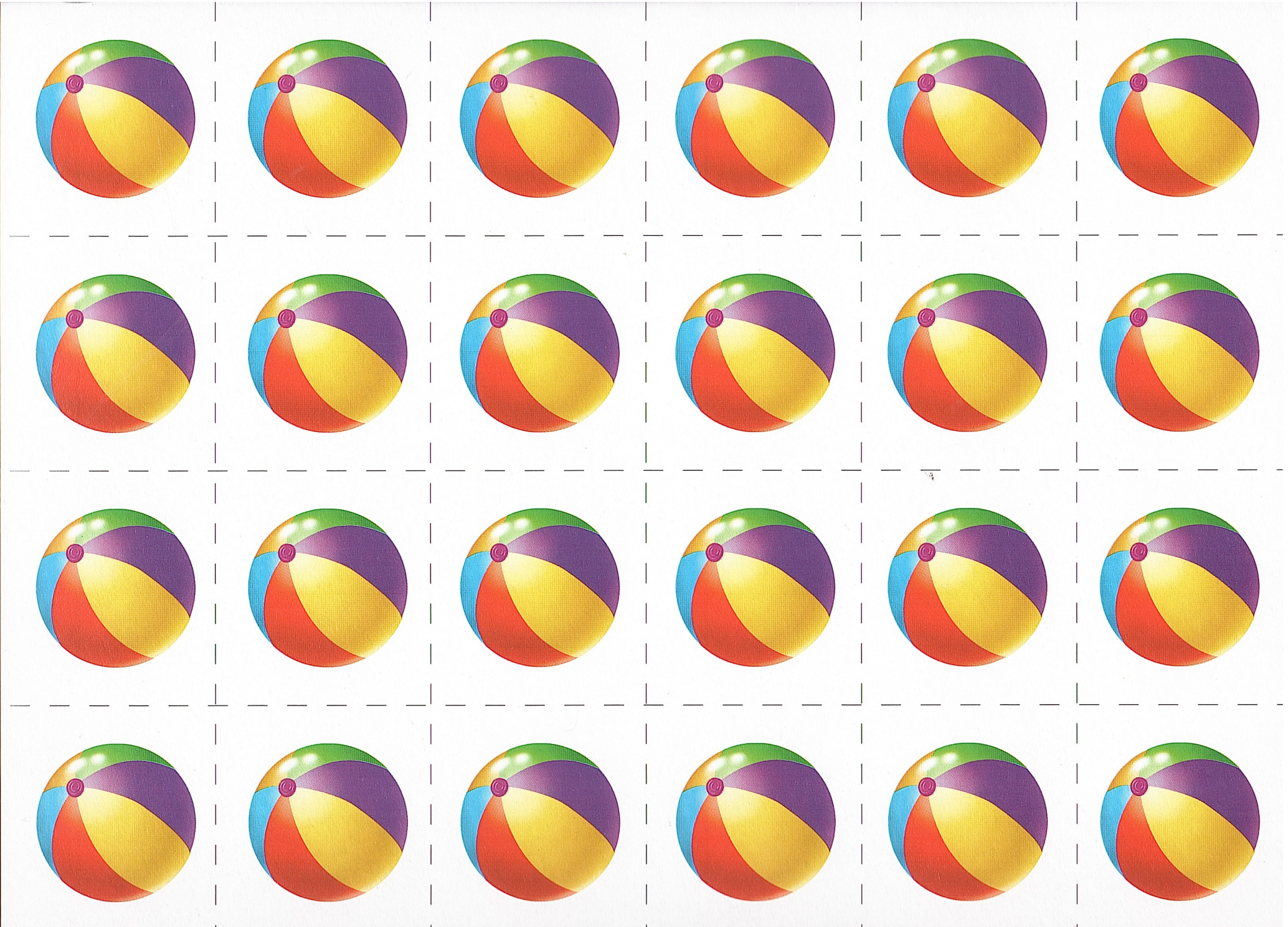